Веселые задания для детей 6-7 лет.

Уважаемые родители! Необходимо приучать ребенка к самостоятельному выполнению заданий. Не следует спешить, показывая, как нужно выполнять задание. Помощь ребенку должна носить своевременный и разумный характер. Необходимо поддерживать в ребенке желание заниматься, стимулировать его к дальнейшей работе, поощрять его успехи, учить преодолевать трудности.

Составитель: педагог-психолог Рожкова Н.В.

Зачеркни лишнее.

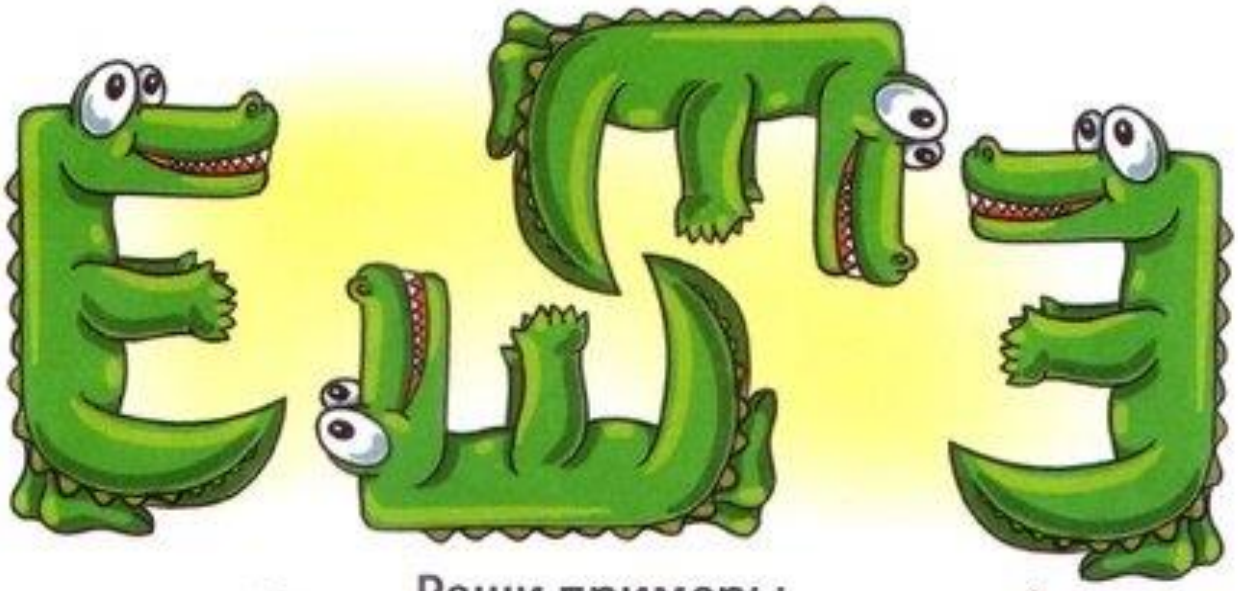

Реши примеры.

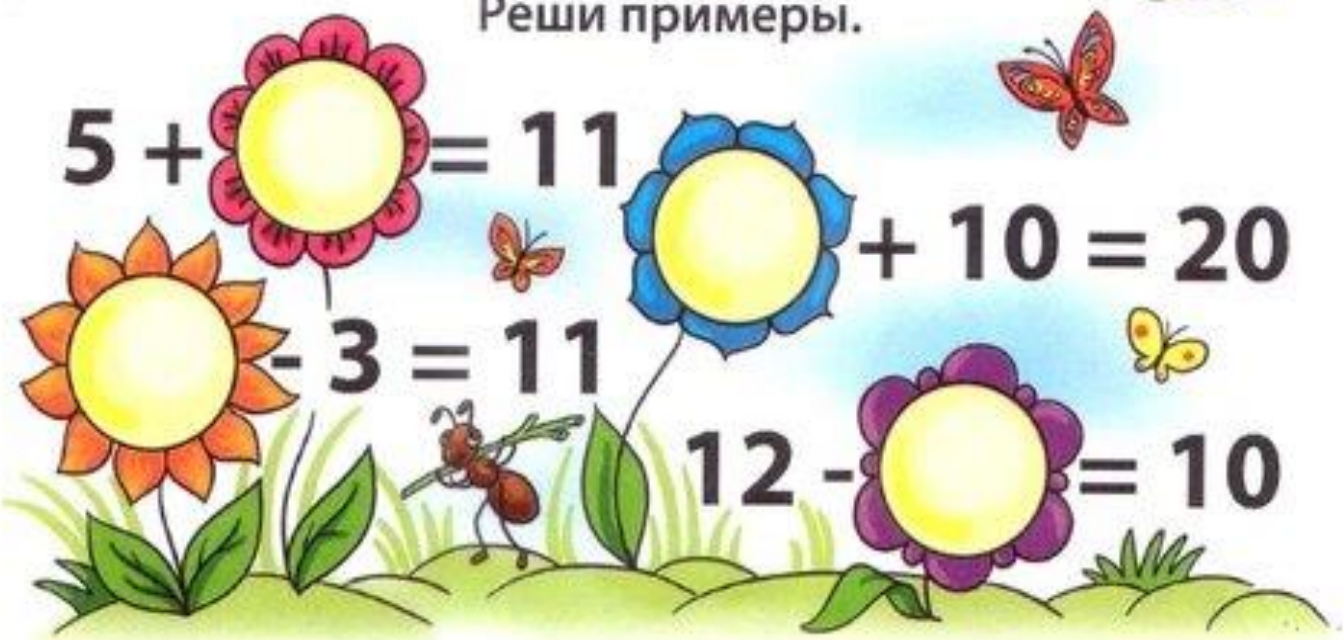

Запиши счёт двойками до десяти.

2 4 _____

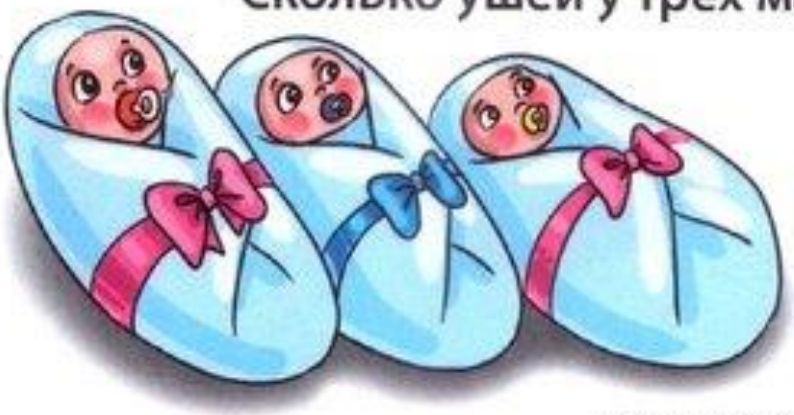

Сколько ушей у трёх малышей?

_____

http://www.liveinternet.ru/users/maknika/

Покажи 8 треугольников.

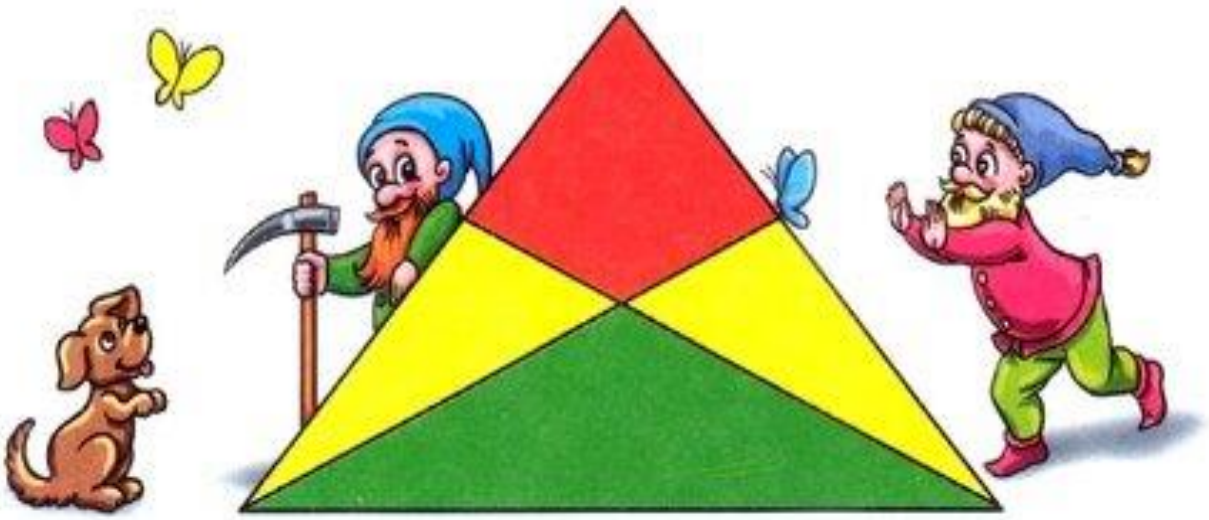

Соедини стрелочками фигуру и её тень.

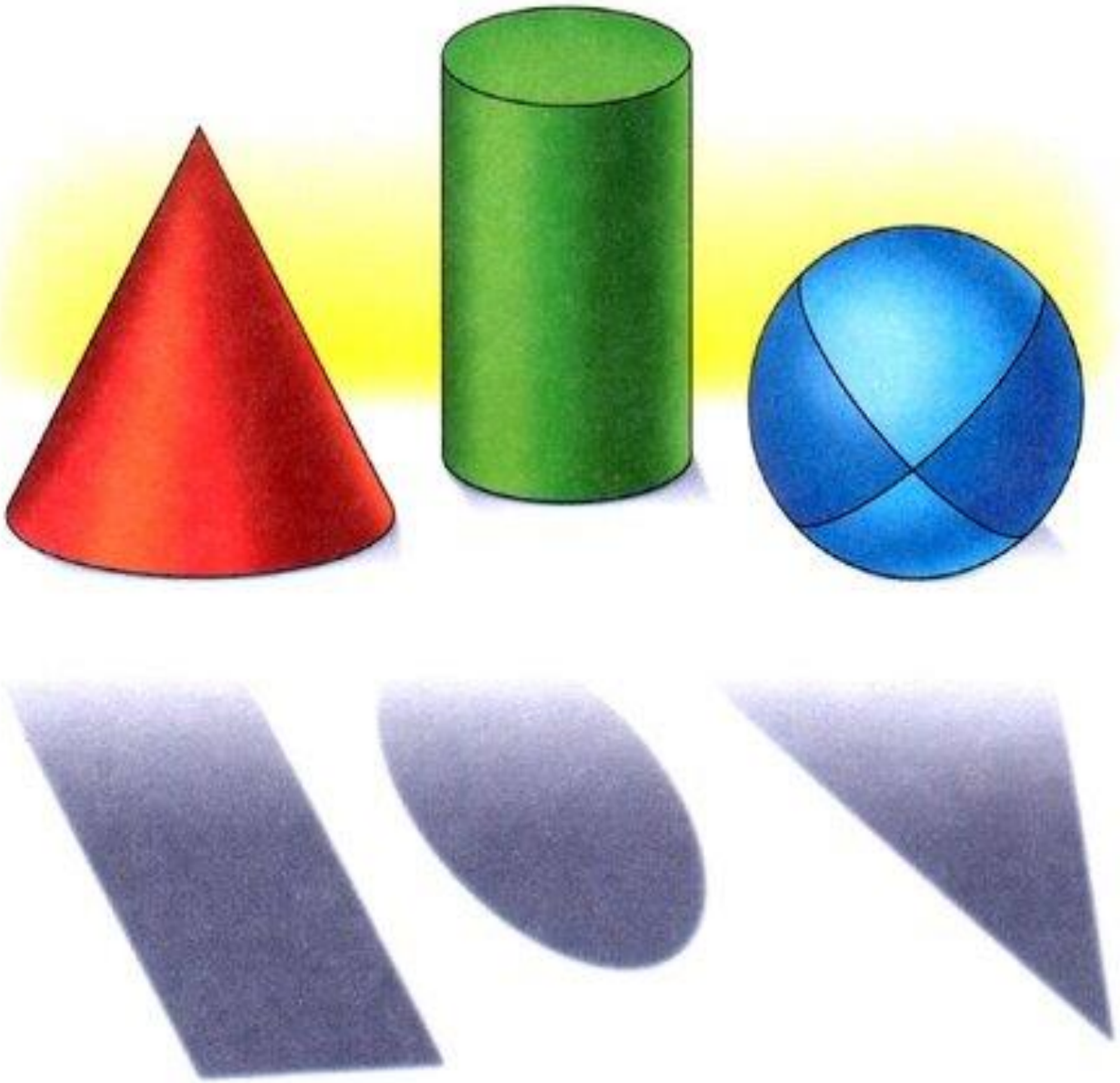

http://www.liveinternet.ru/users/maknika/

Зачеркни лишнюю единицу.

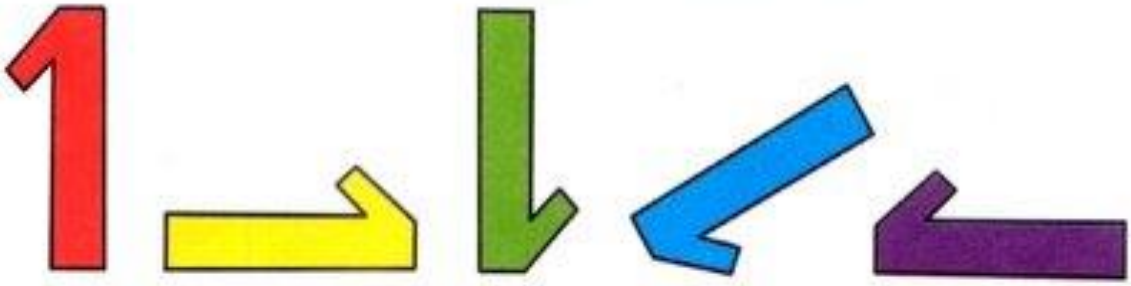

Реши примеры.

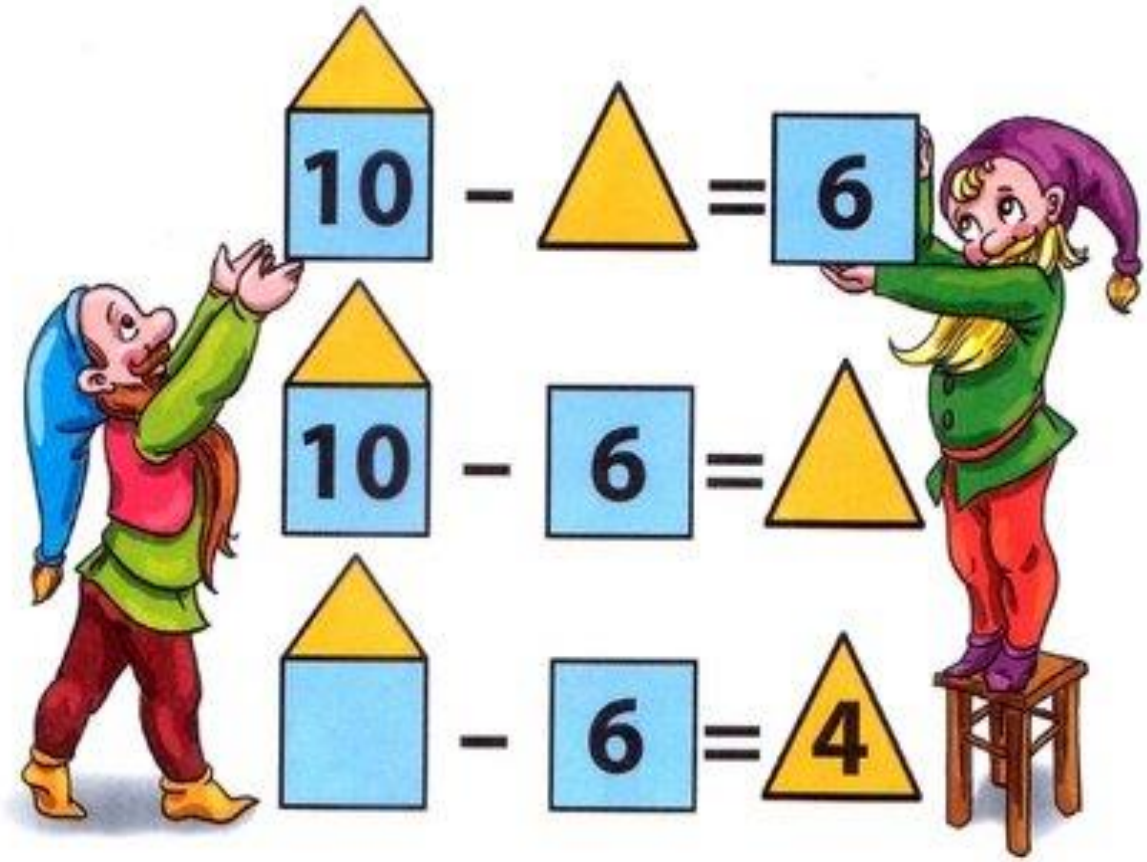

Запиши обратный счёт двойками.

10 8 _____

Сколько дней в неделе?

_____

http://www.liveinternet.ru/users/maknika/

Покажи 8 отрезков.

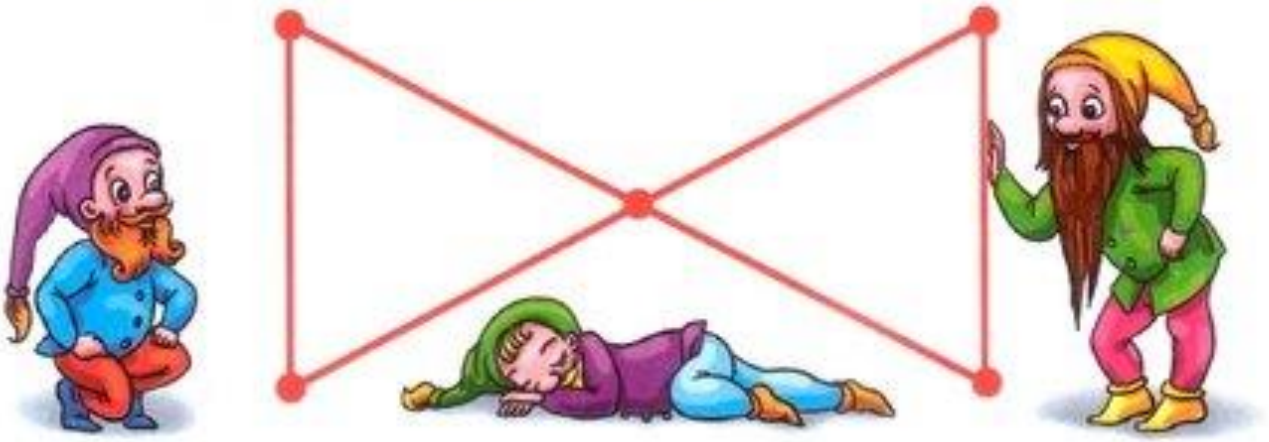

Волшебное зеркало меняет цвет и форму фигур. Нарисуй, что каждая фигура видит в зеркале.

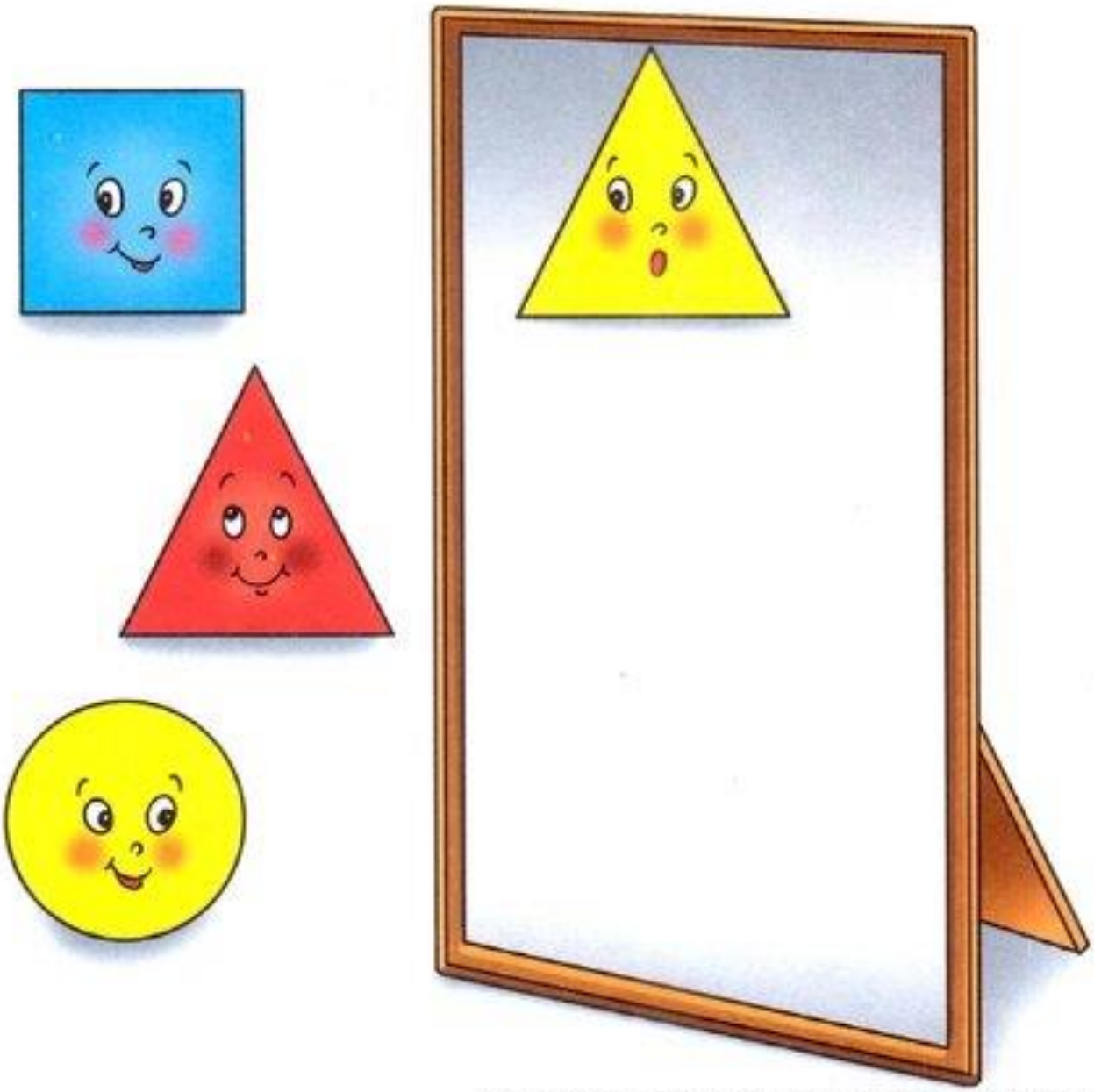

http://www.liveinternet.ru/users/maknika/

Зачеркни лишнюю фигуру.

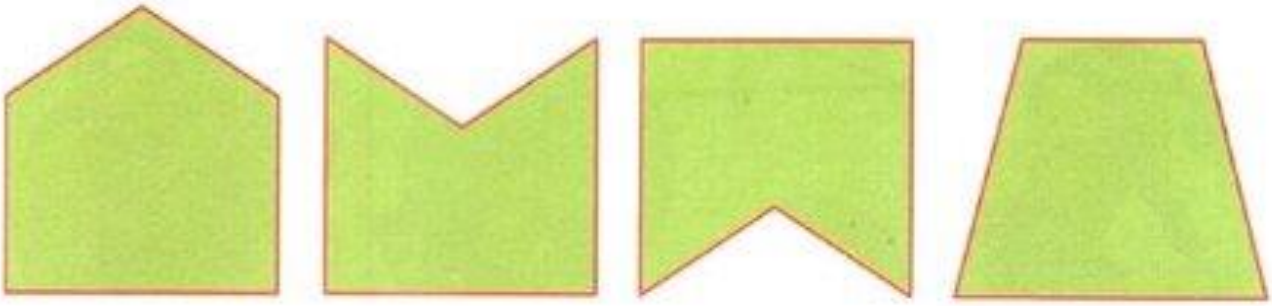

Догадайся, какие числа художник забыл нарисовать на лепестках? Нарисуй их.

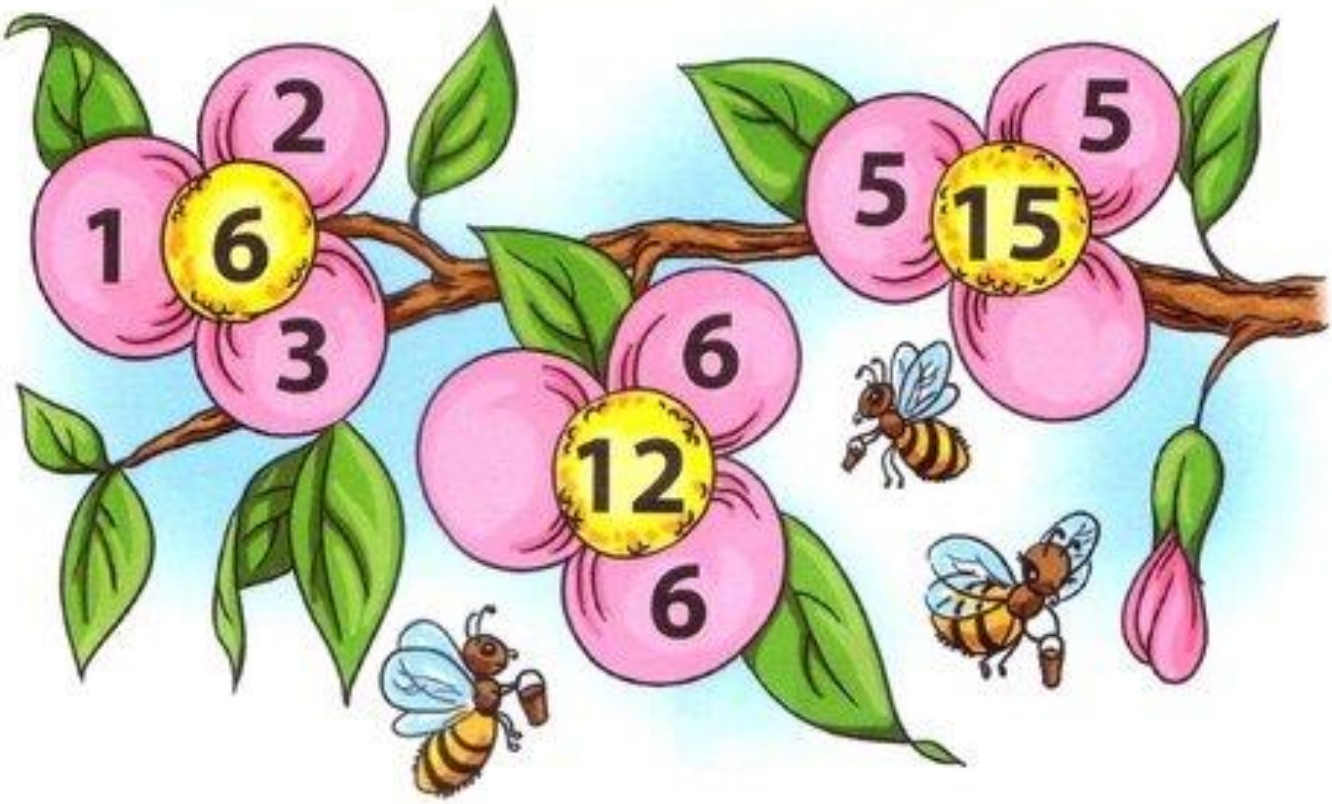

Запиши счёт тройками до 12.

_____

Сколько часов в одних сутках? _____

Сколько минут в одном часе? _____

http://www.liveinternet.ru/users/maknika/

Сколько у куба вершин? Ребер? Граней?

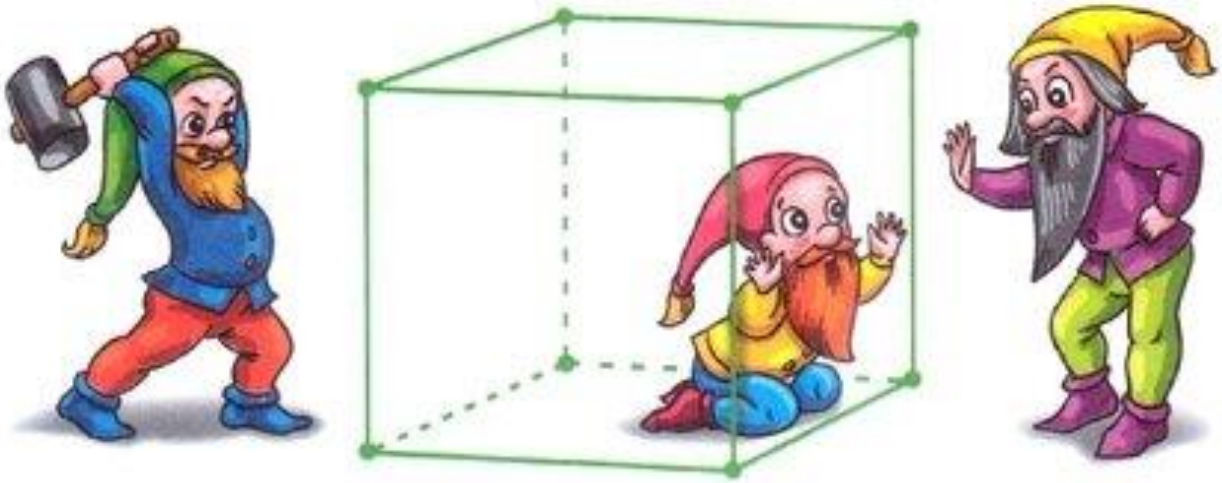

Волшебное зеркало меняет цвет и величину фигур. Нарисуй, что каждая фигура видит в зеркале.

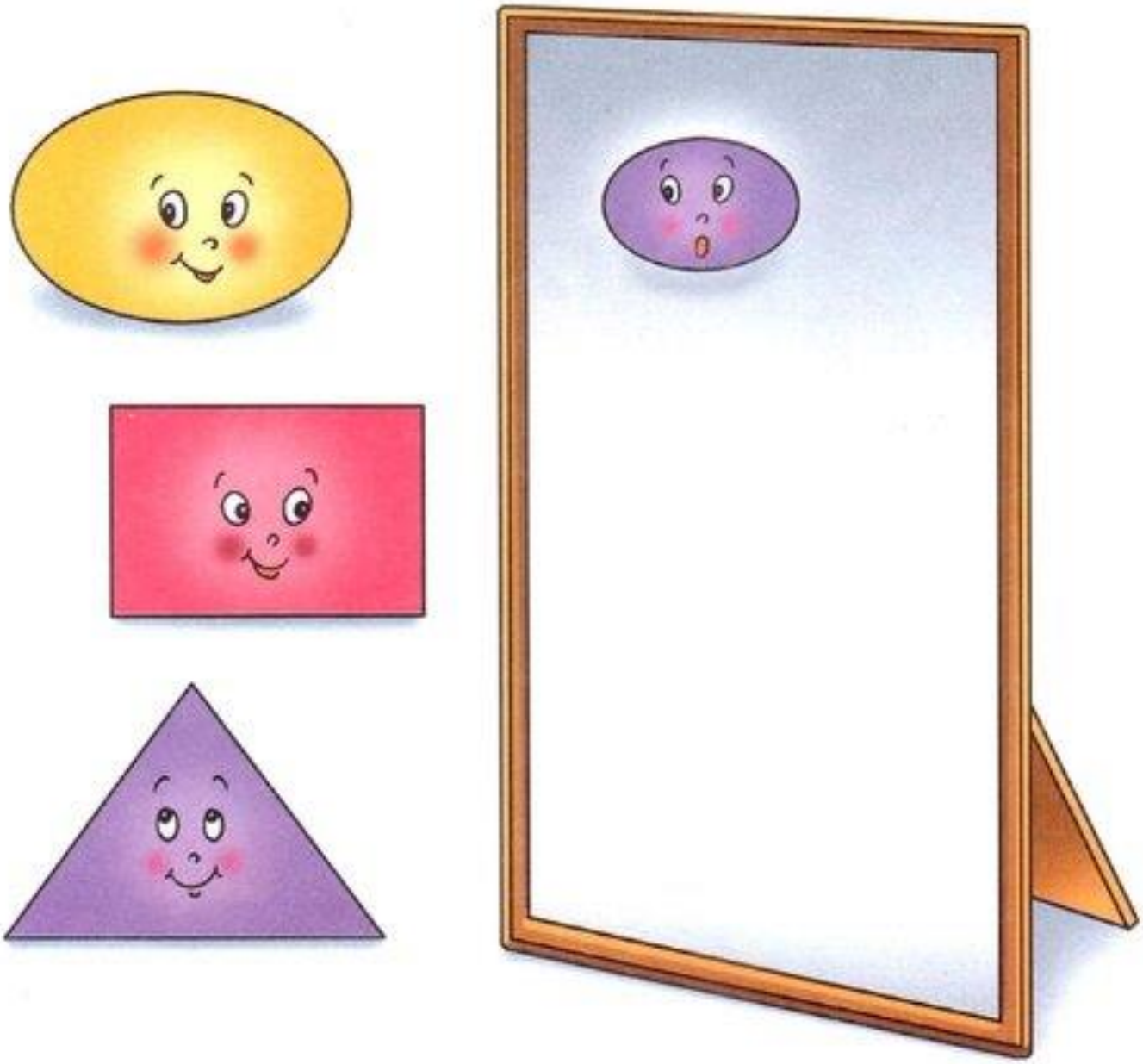

http://www.liveinternet.ru/users/maknika/

Зачеркни лишнее.

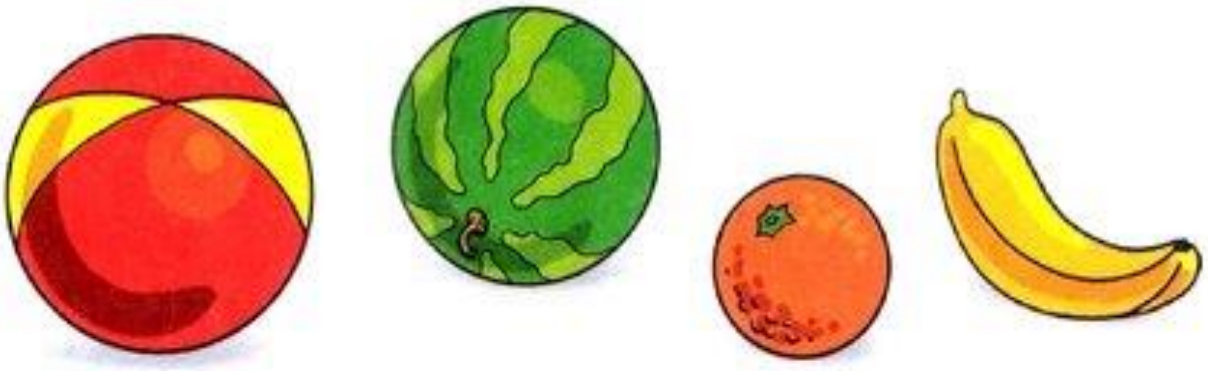

Реши примеры.

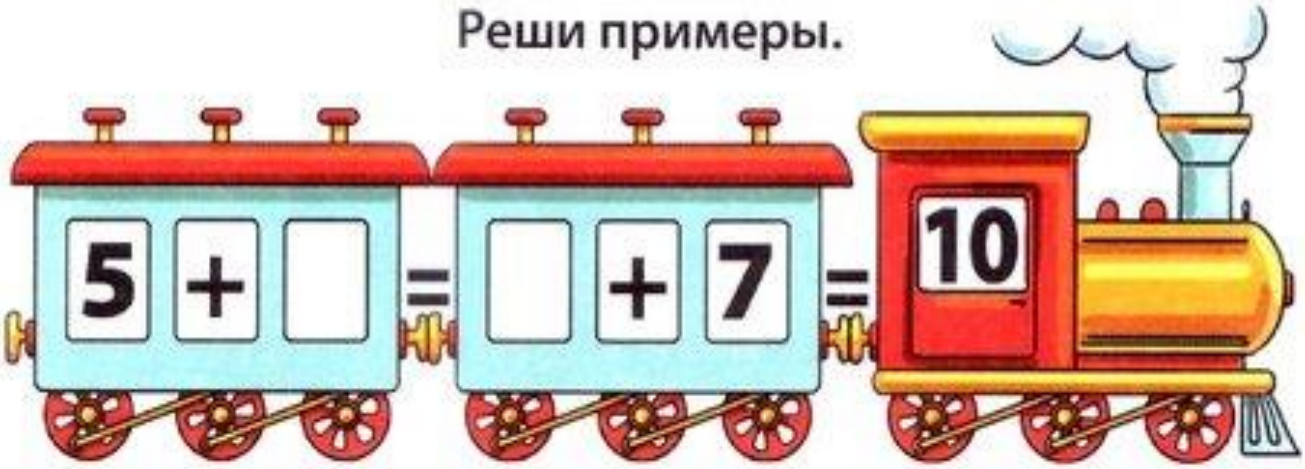

Запиши счёт десятками до 100.

_____

_____

На верёвке завязали 10 узлов. Нарисуй их. На сколько частей эти узлы разделили верёвку?

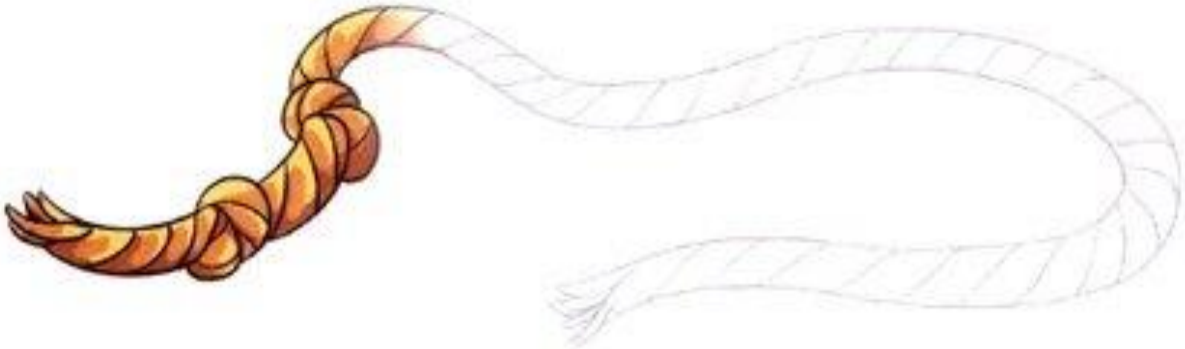

http://www.liveinternet.ru/users/maknika/

Сколько кубиков нужно взять, чтобы выложить такую фигуру?

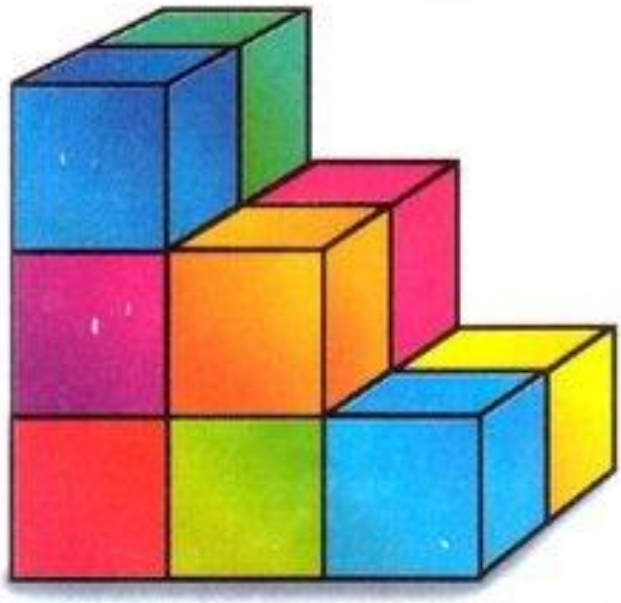

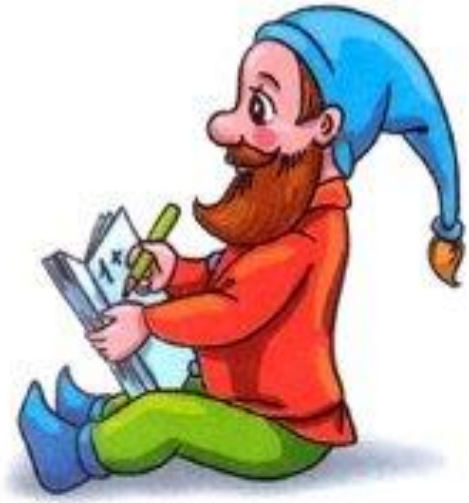

Раскрась одним цветом фигуру и её вид сверху.

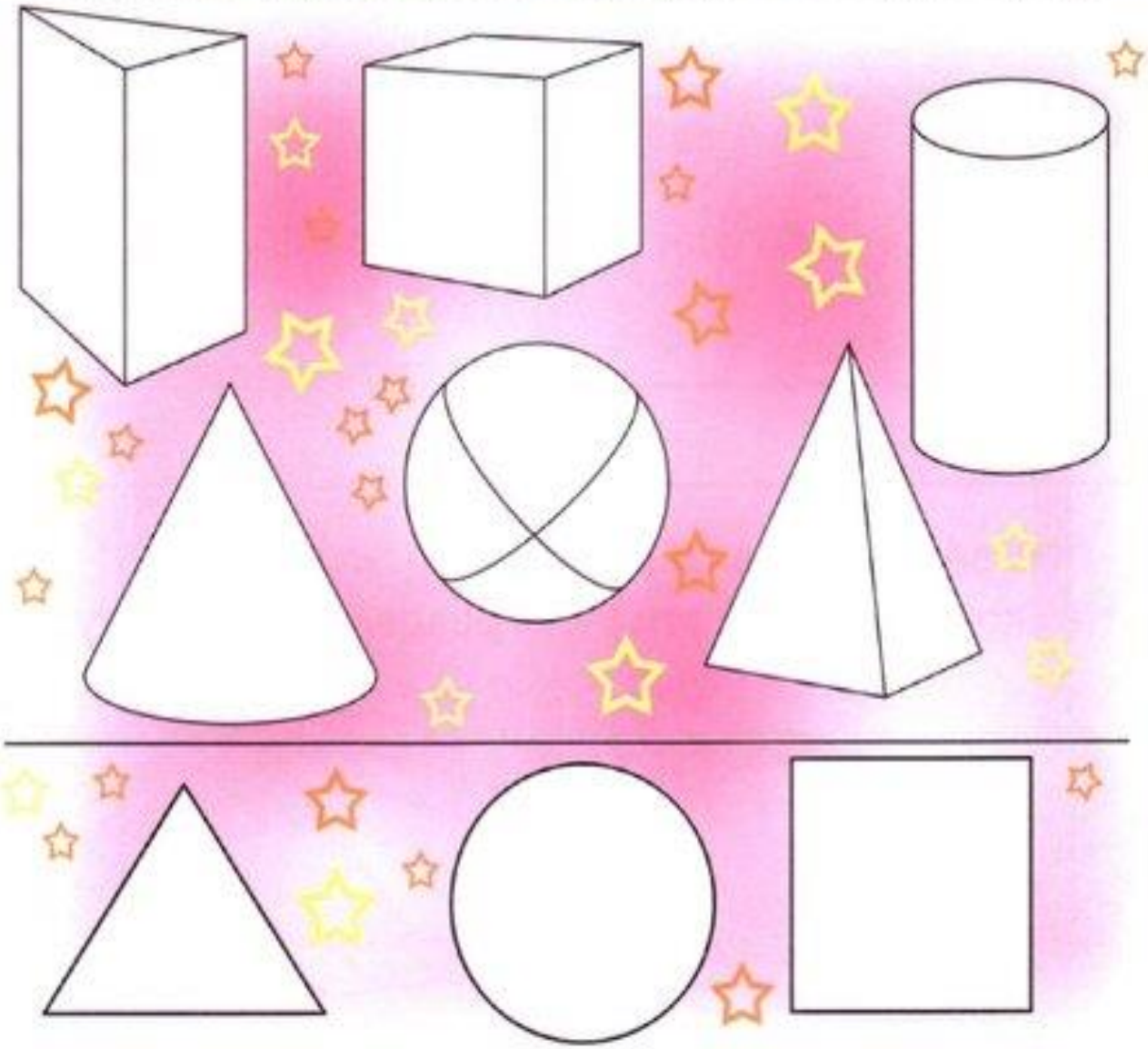

http://www.liveinternet.ru/users/maknika/

Зачеркни неправильные часы.

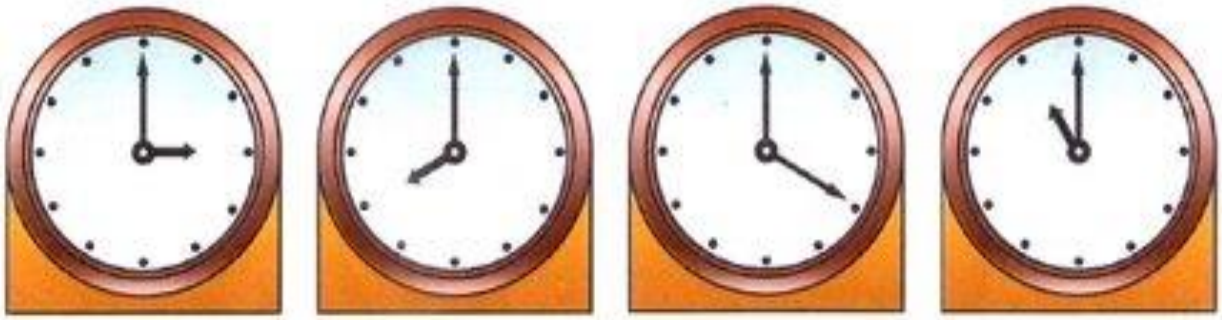

Реши.

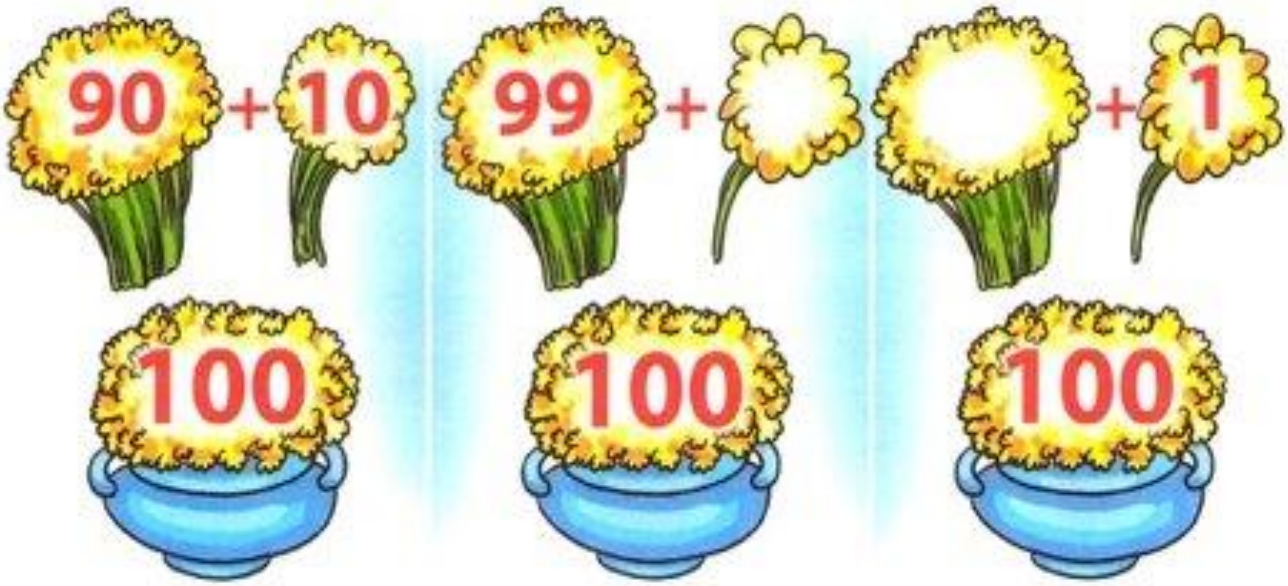

Запиши чётные числа до 20.

_____

_____

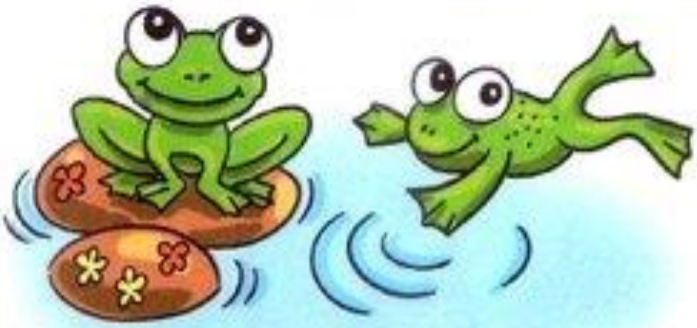

Из Васиного кармана выпрыгнули две лягушки, а три остались сидеть в кармане. Сколько всего лягушек сидело в Васином кармане?

http://www.liveinternet.ru/users/maknika/

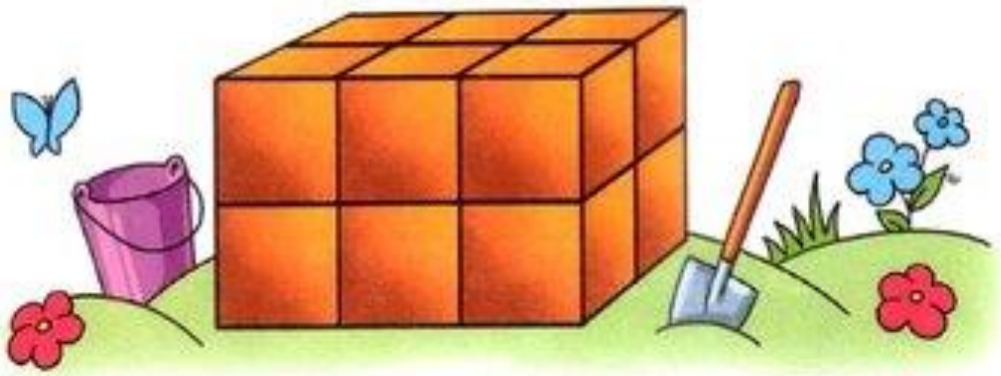

Сколько кубиков нужно взять, чтобы собрать такую фигуру?

Раскрась все пирамидки красным, зелёным и синим цветами, чтобы не было двух одинаковых пирамидок.

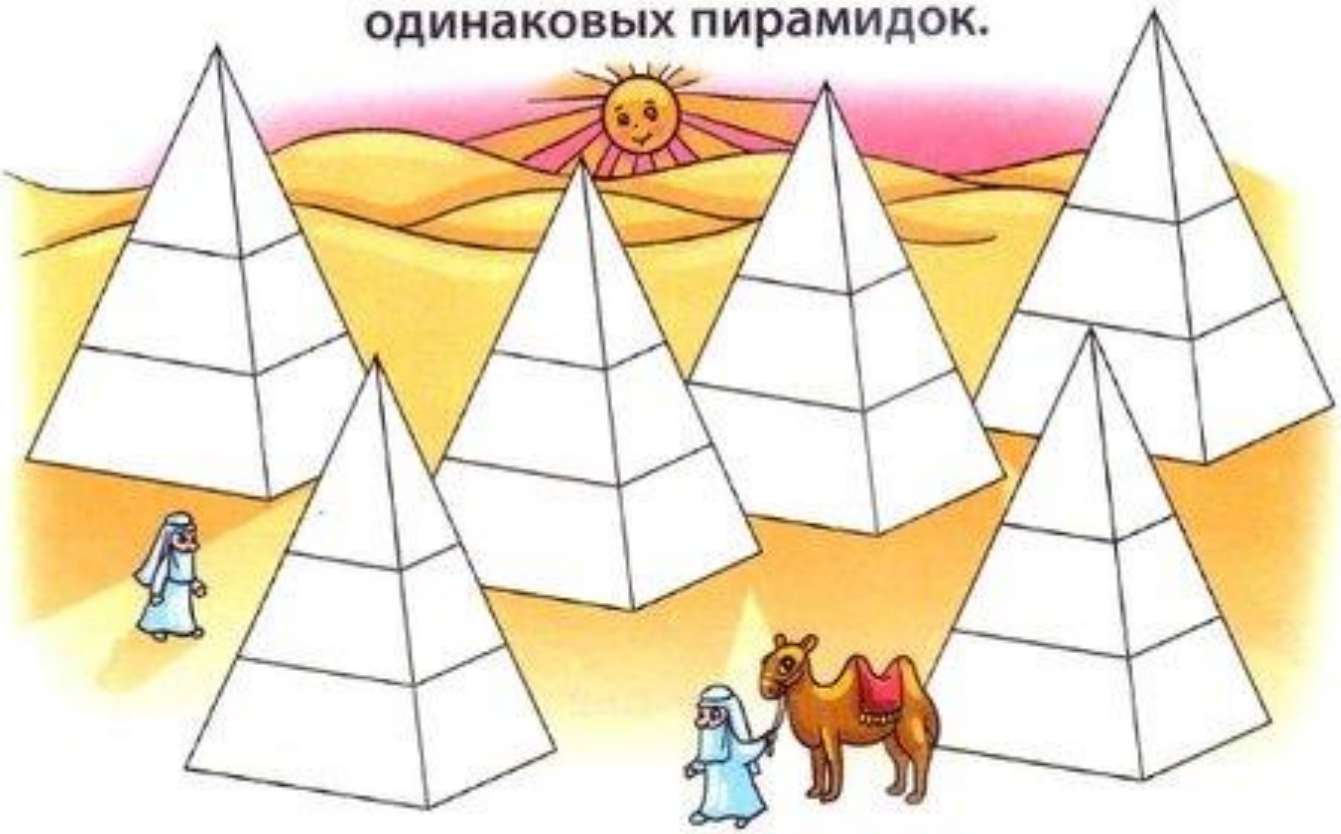

Какие предметы имеют форму цилиндра?

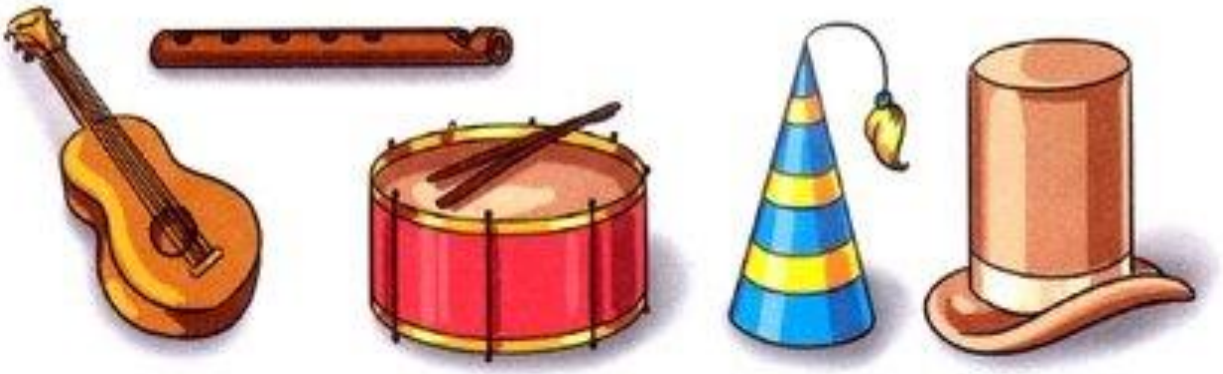

http://www.liveinternet.ru/users/maknika/

Зачеркни лишнее число.

2 4 6 7 8 10 12

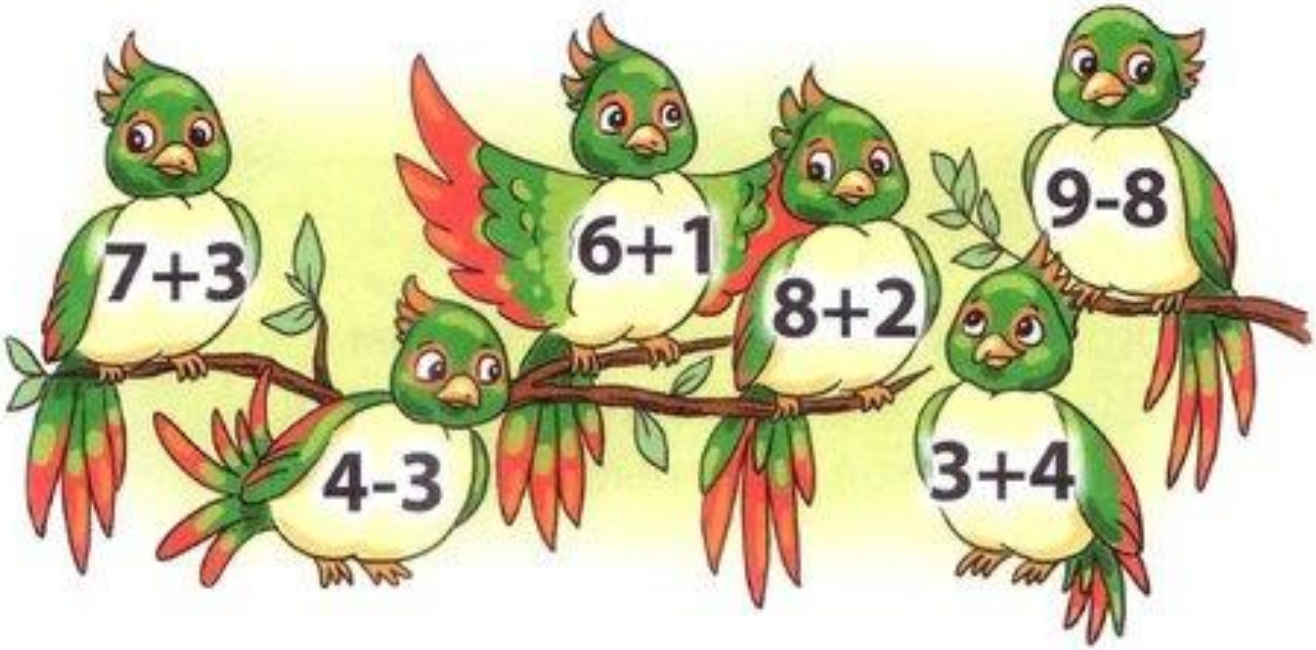

Соедини примеры с одинаковыми ответами.

Запиши нечётные числа до 10.

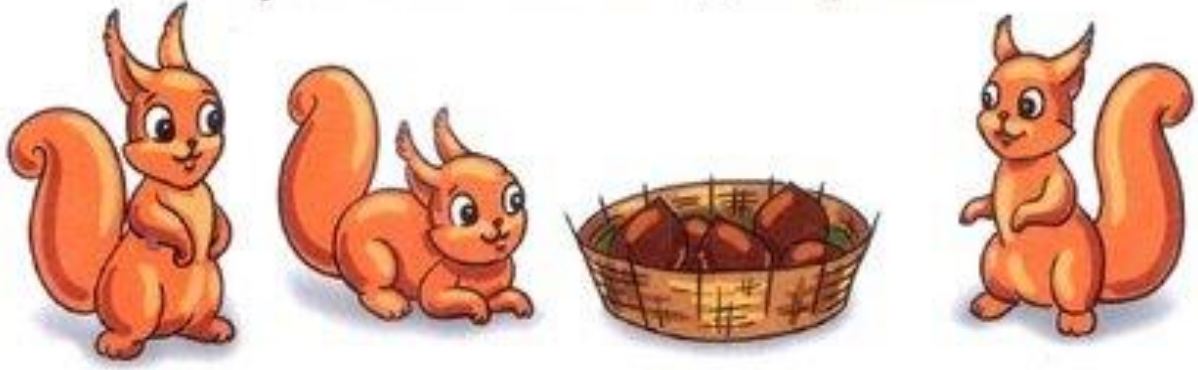

Сколько нужно орешков, чтобы раздать трём белочкам по два орешка?

http://www.liveinternet.ru/users/maknika/

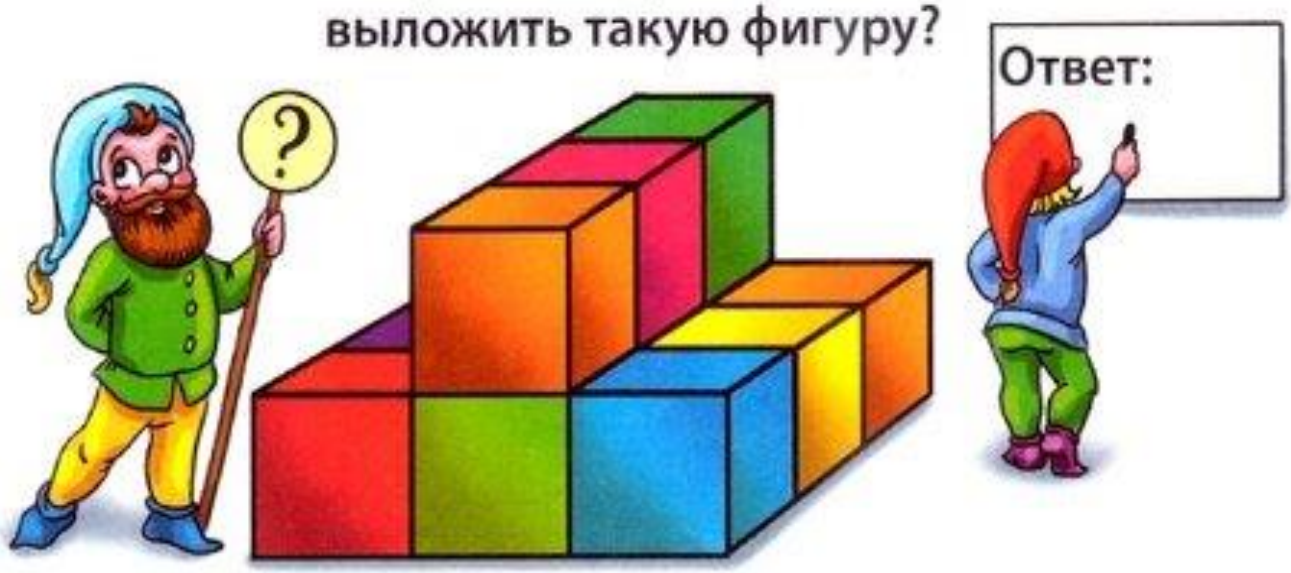

Сколько кубиков нужно взять, чтобы выложить такую фигуру?

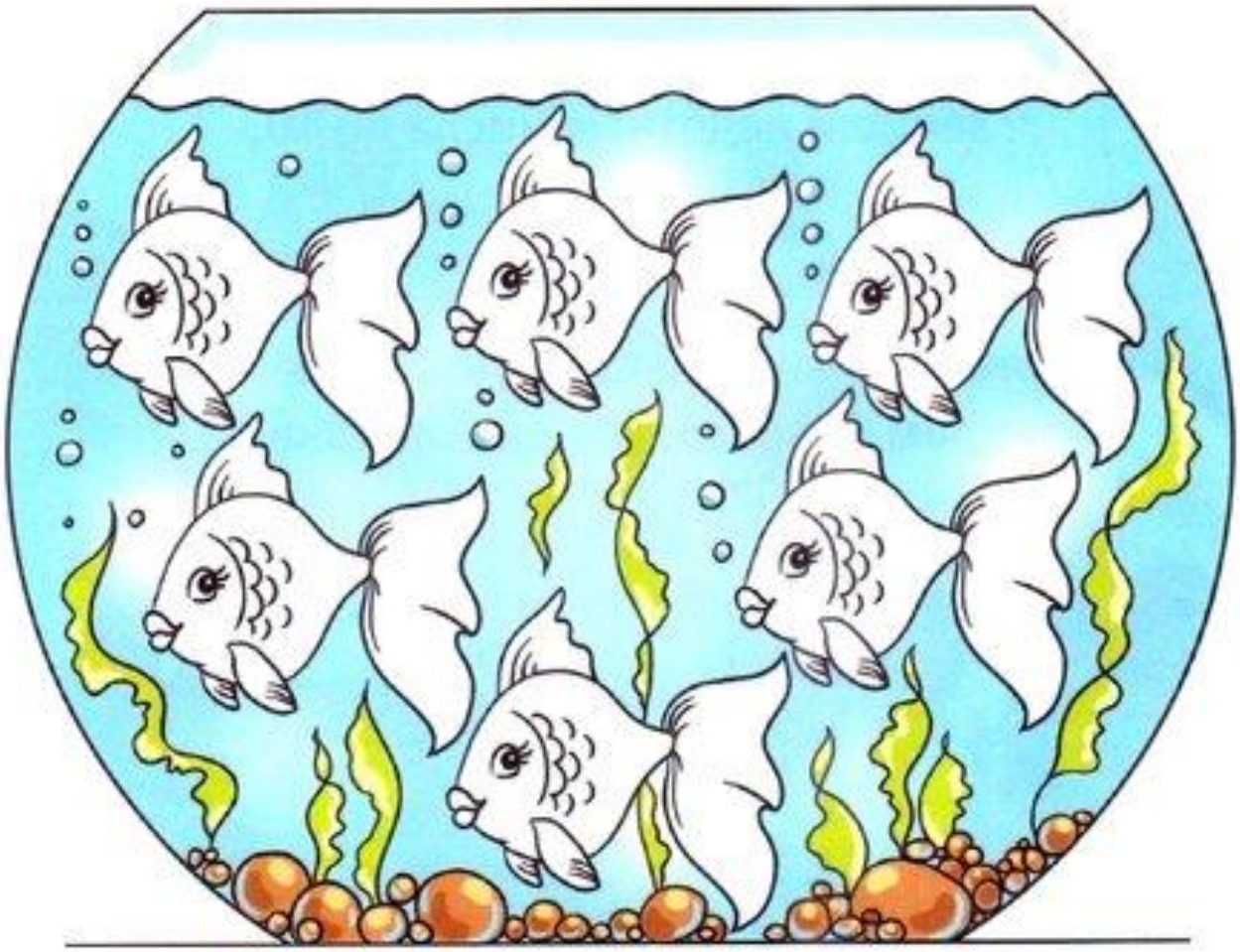

Раскрась рыбок красным, зелёным и жёлтым цветами так, чтобы тело и хвост были разных цветов и все рыбки были разными.

http://www.liveinternet.ru/users/maknika/

Продолжи ряд.

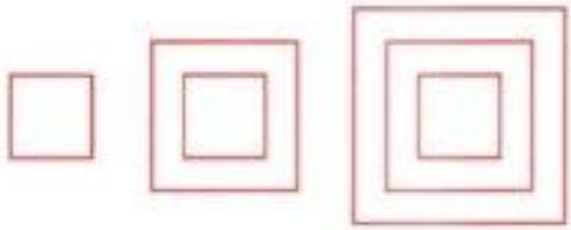

Расставь числа, чтобы в сумме получилось 10.

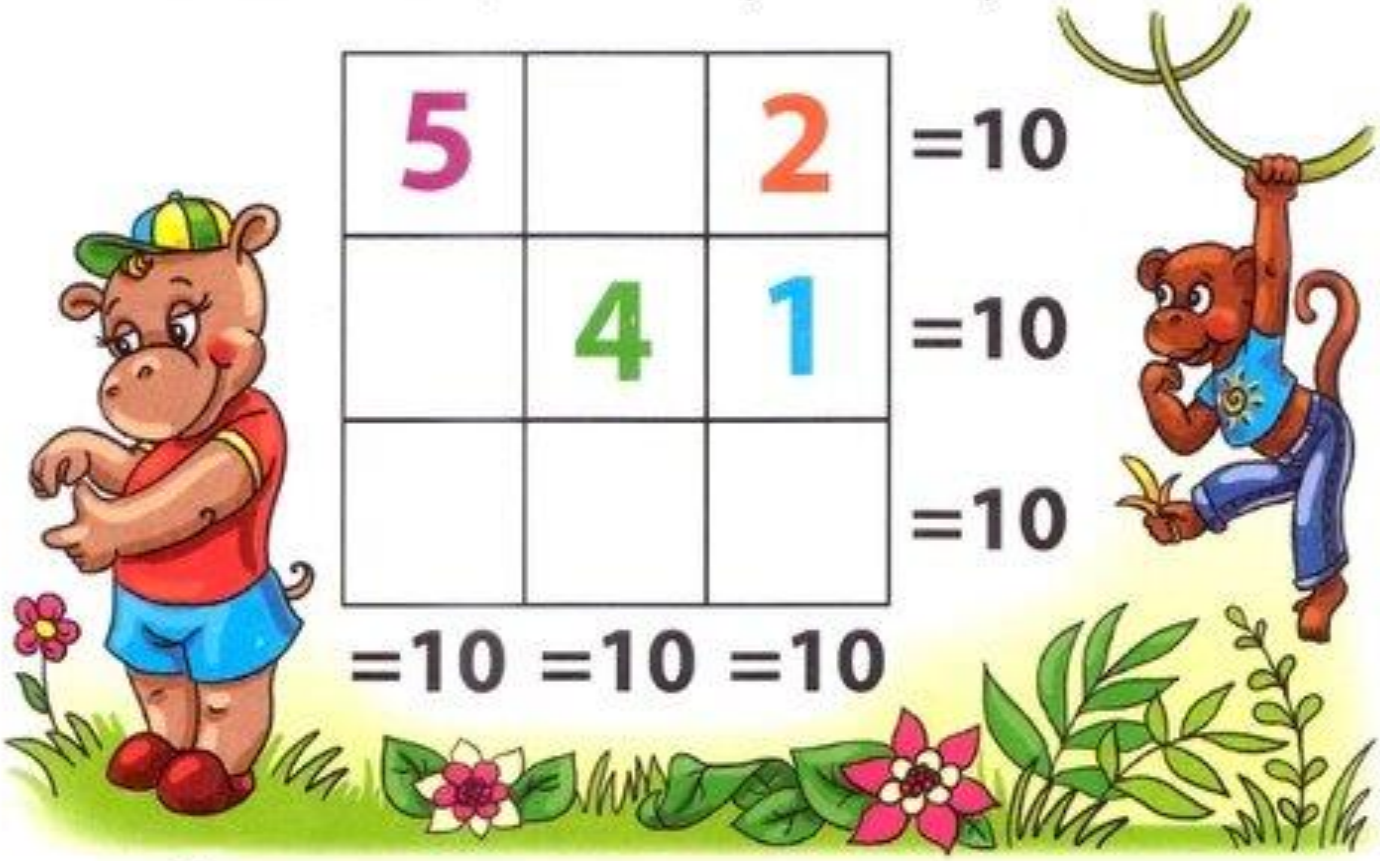

5		2	=10
	4	1	=10
			=10
=10	=10	=10	

Запиши все двузначные числа, которые можно составить из цифр 1 и 2.

_____

_____

Сколько всего времён года? Запиши их названия.

_____

_____

http://www.liveinternet.ru/users/maknika/

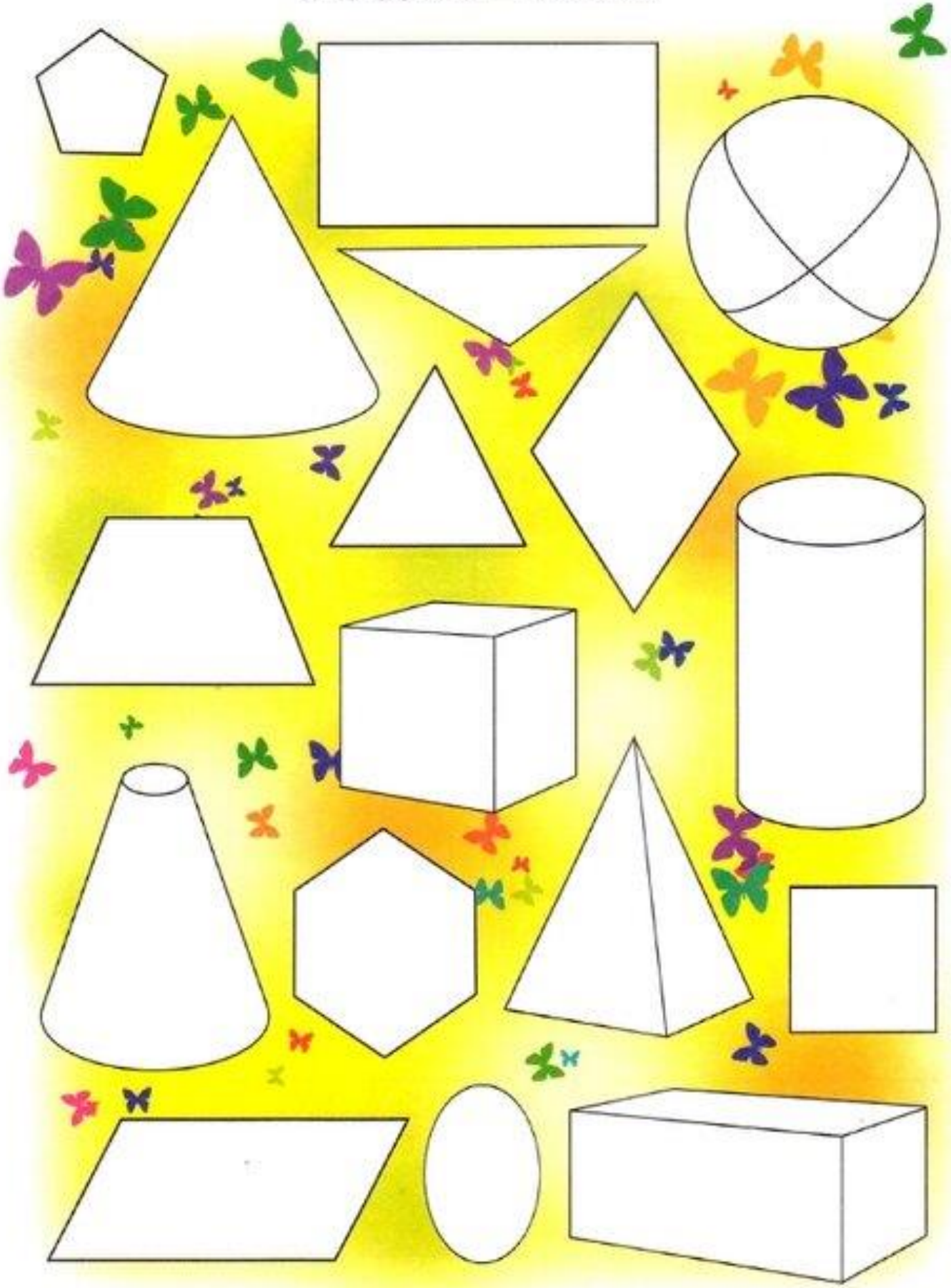

Объёмные фигуры раскрась красным цветом, а плоские — синим.

http://www.liveinternet.ru/users/maknika/

Продолжи ряд.

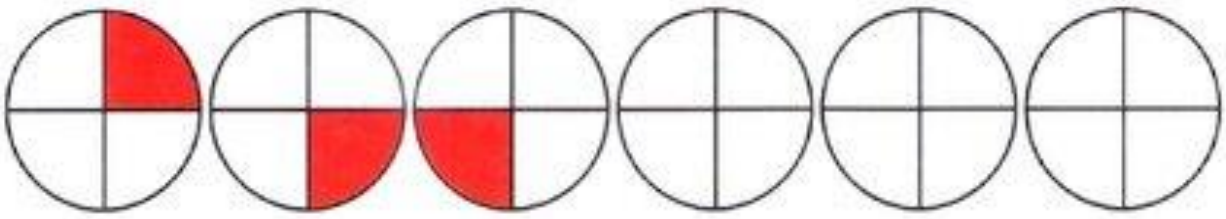

Расставь числа, чтобы в сумме получилось 10.

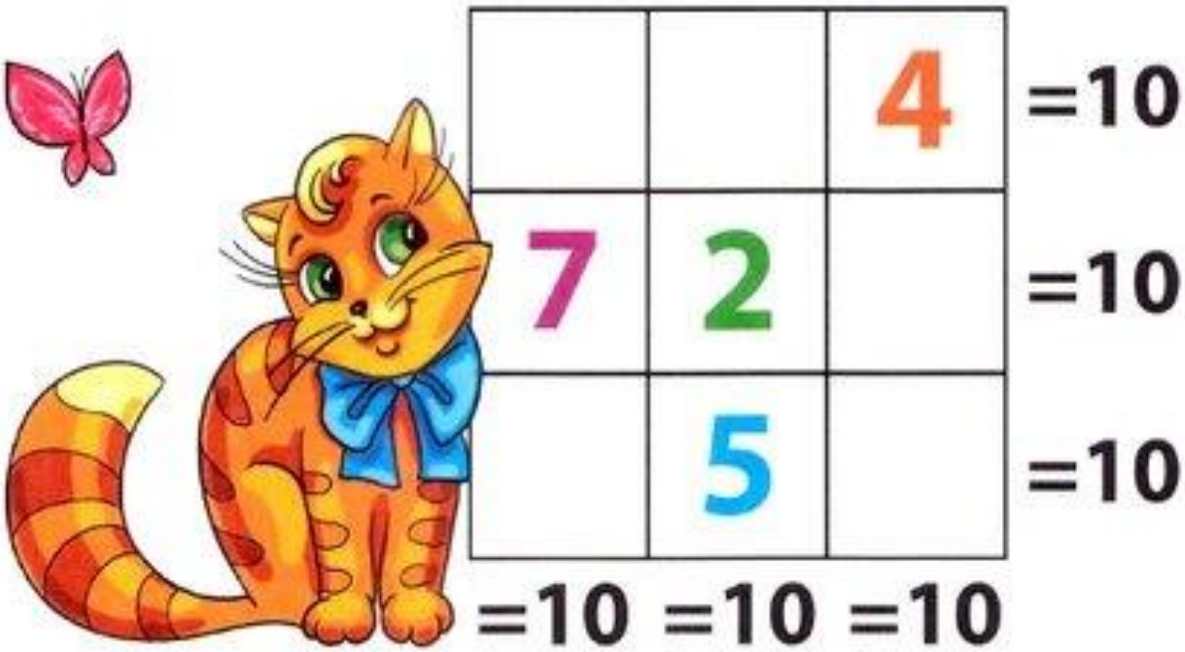

Запиши порядковый счёт от 10 до 20.

_____

У Кати были матрёшки. 4 матрёшки она собрала и убрала в сумочку, а две оставила. Сколько всего матрёшек у Кати?

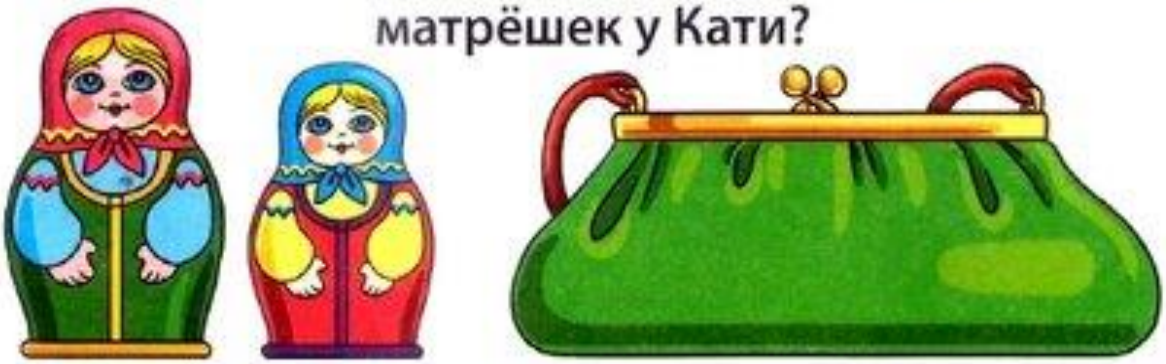

Ответ:_____

http://www.liveinternet.ru/users/maknika/

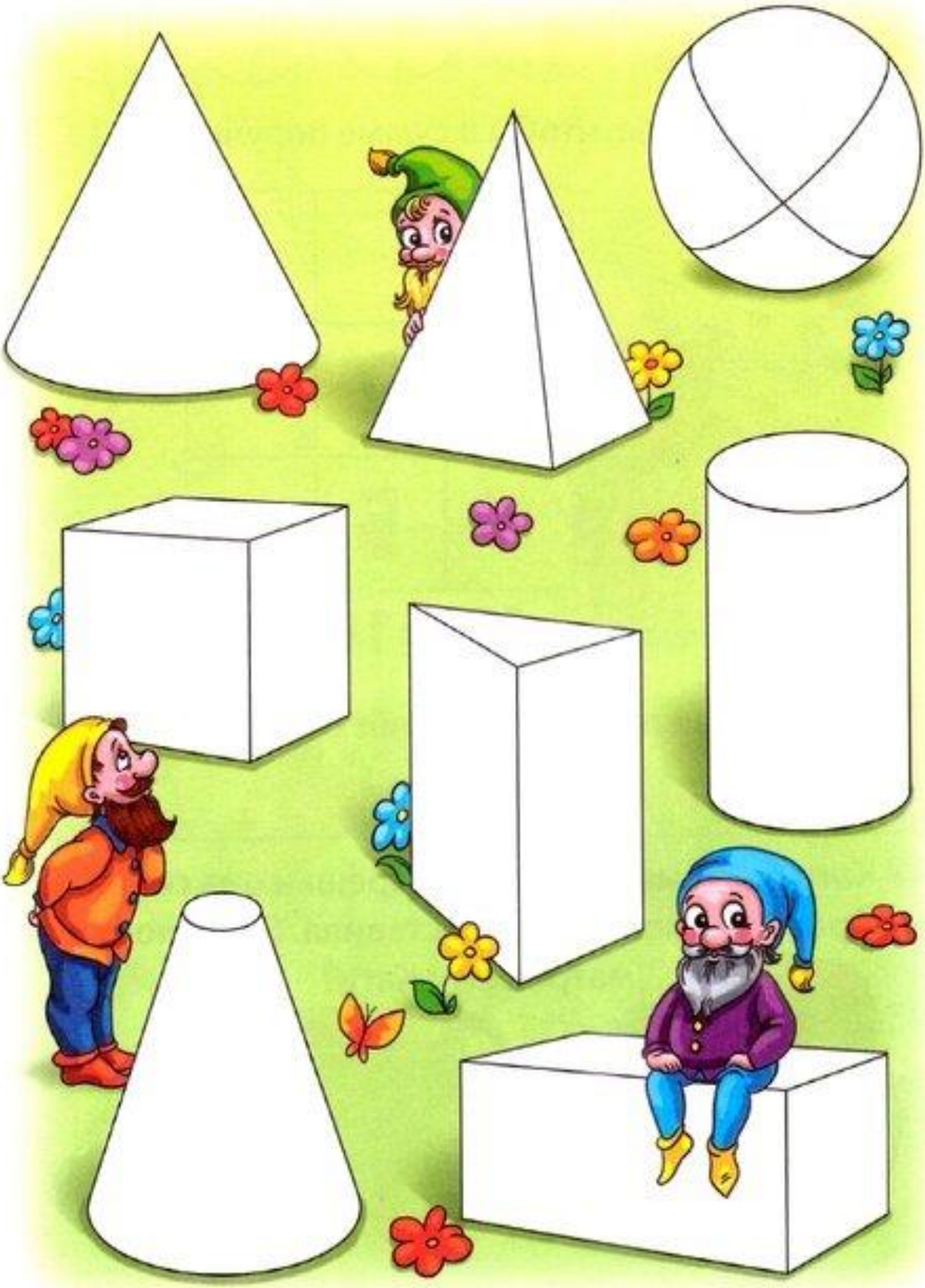

Тела вращения раскрась жёлтым цветом, а многогранники — красным.

http://www.liveinternet.ru/users/maknika/