Уважаемые родители, если у вас будет свободное время, предлагаю вам вместе с детьми старшего дошкольного возраста вспомнить занимательную математику. Эти задания развивают логику и внимание. Задания можно распечатать. Желаю успехов.

Цепочки

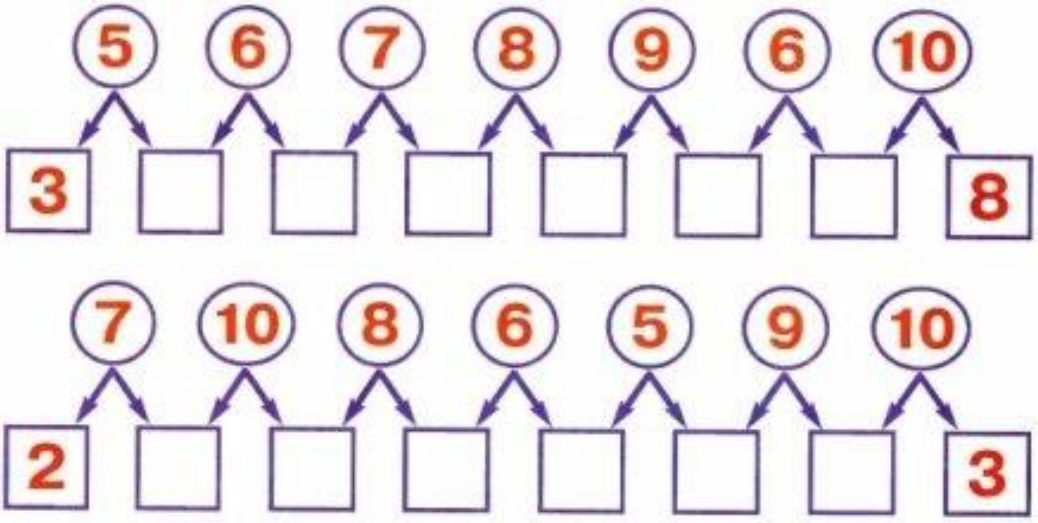

Вставь в пустые клеточки нужные числа, которые являются составом чисел в кругах.

Шарики

Обведи в каждом шарике те 2 числа, которые представляют собой состав числа на карточке, привязанной к шарику.

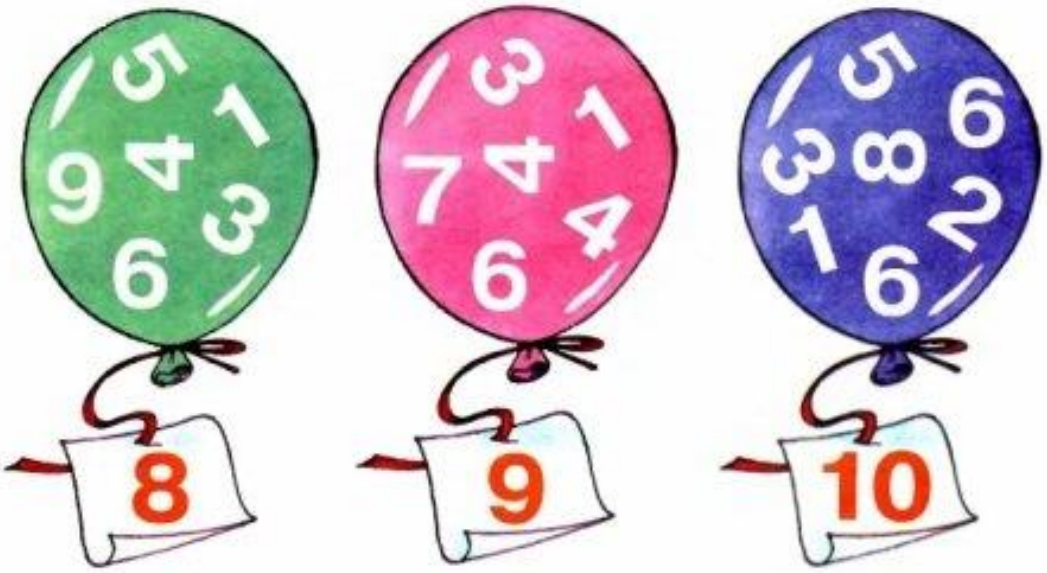

Найди по порядку все числа от 1 до 20. Соедини их линией.

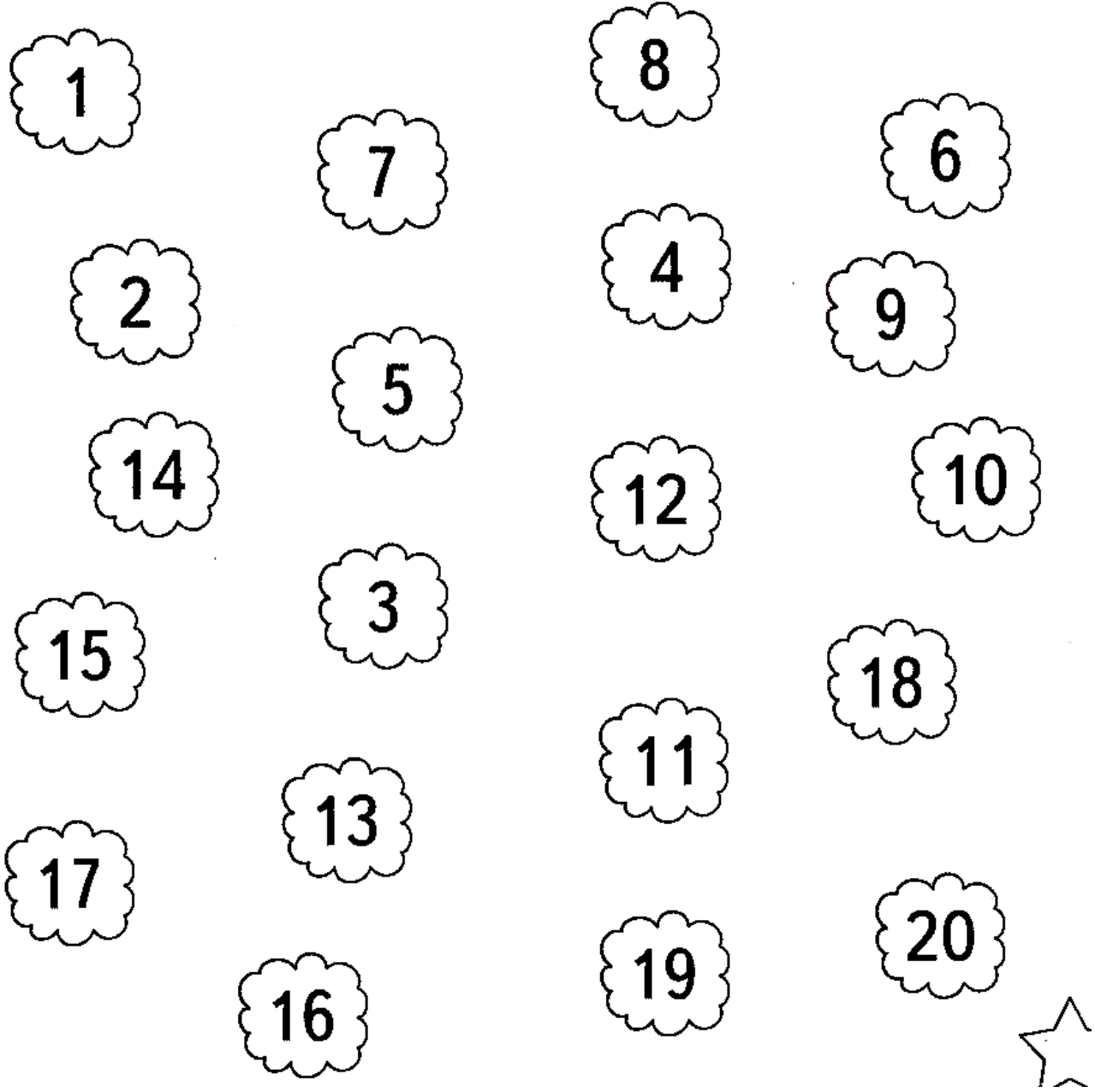

Реши пример и собери целое.

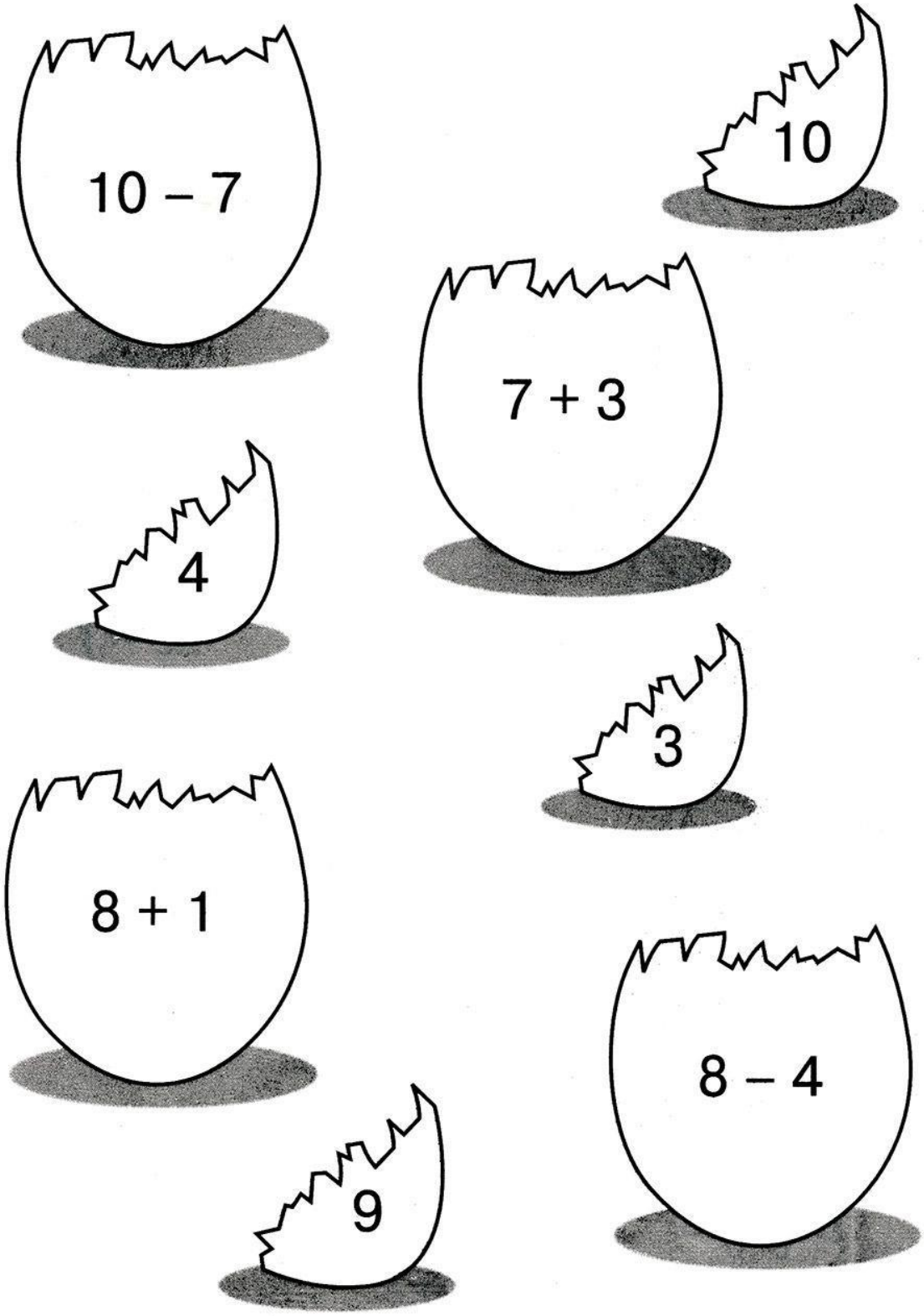

ped-kopilka.ru

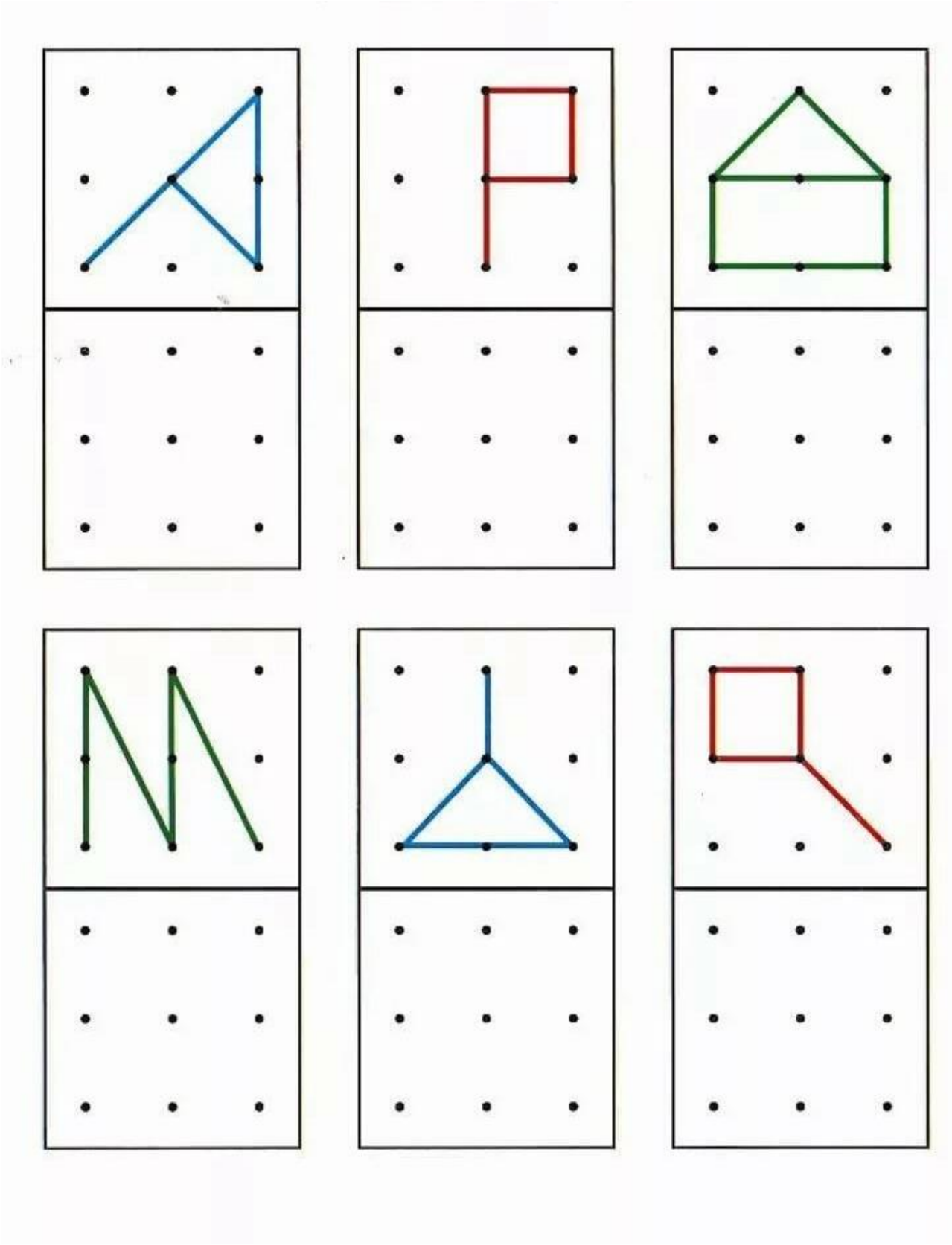

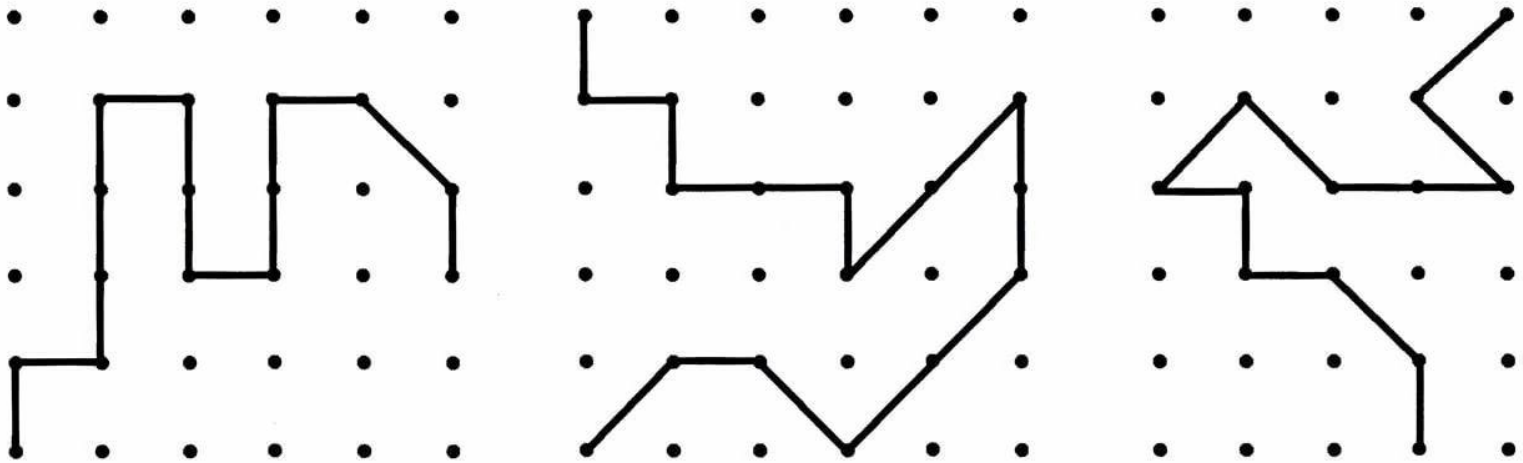

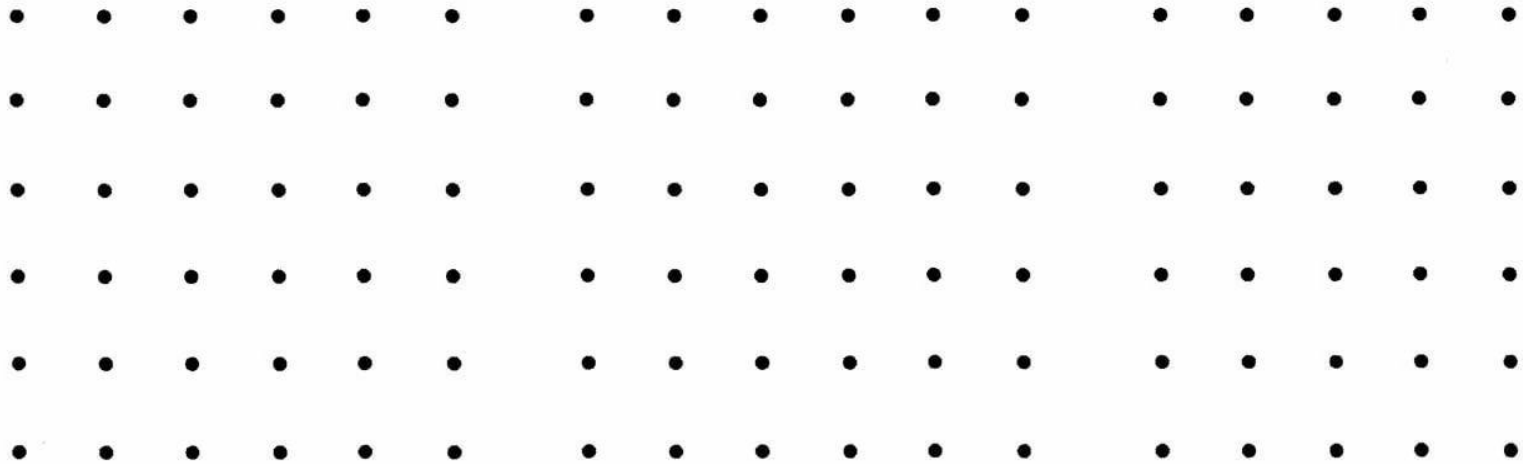

Воспроизвести рисунок по образцу.

Раскрась стрелочки, повёрнутые направо, жёлтым цветом, налево - синим, вверх - красным, а вниз - зелёным.

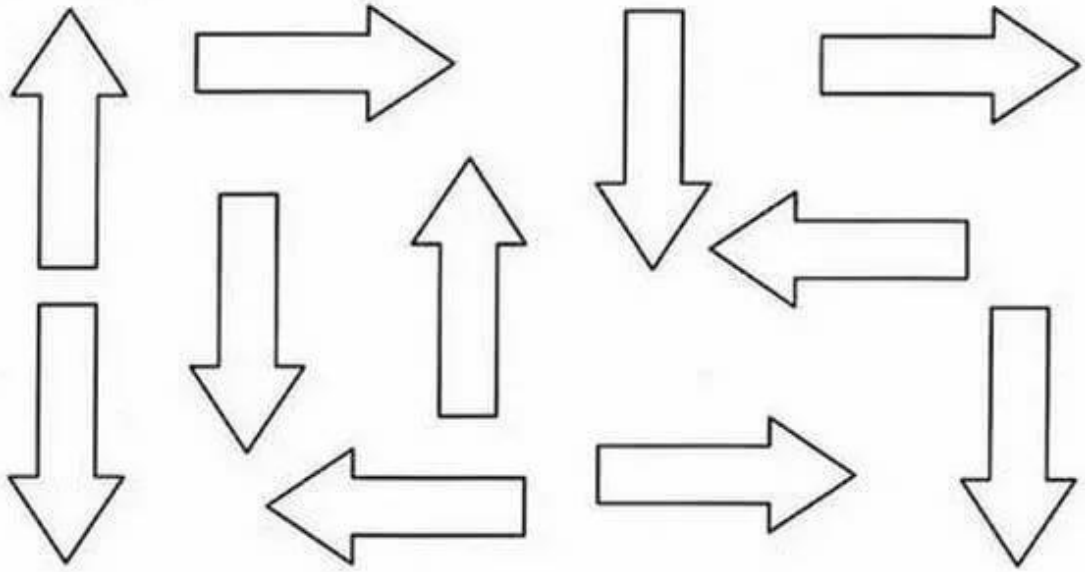

Расставь значки в фигурках в соответствии с образцом.

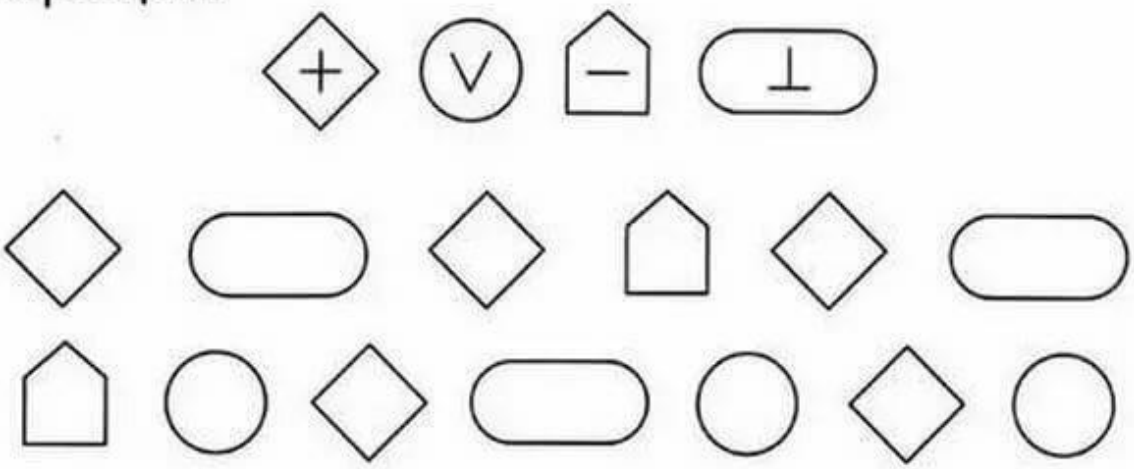

Найди закономерность размещения пуговиц в каждом ряду и дорисуй ряды пуговиц в соответствии с этой закономерностью.

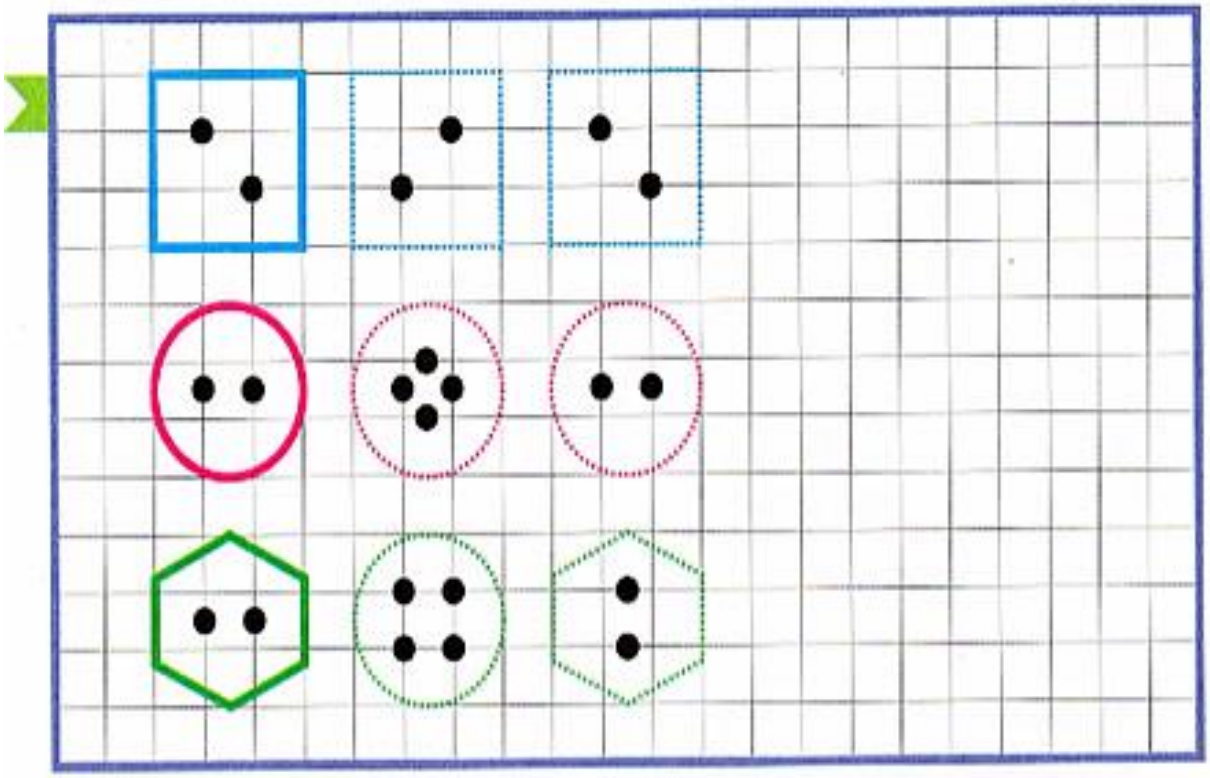

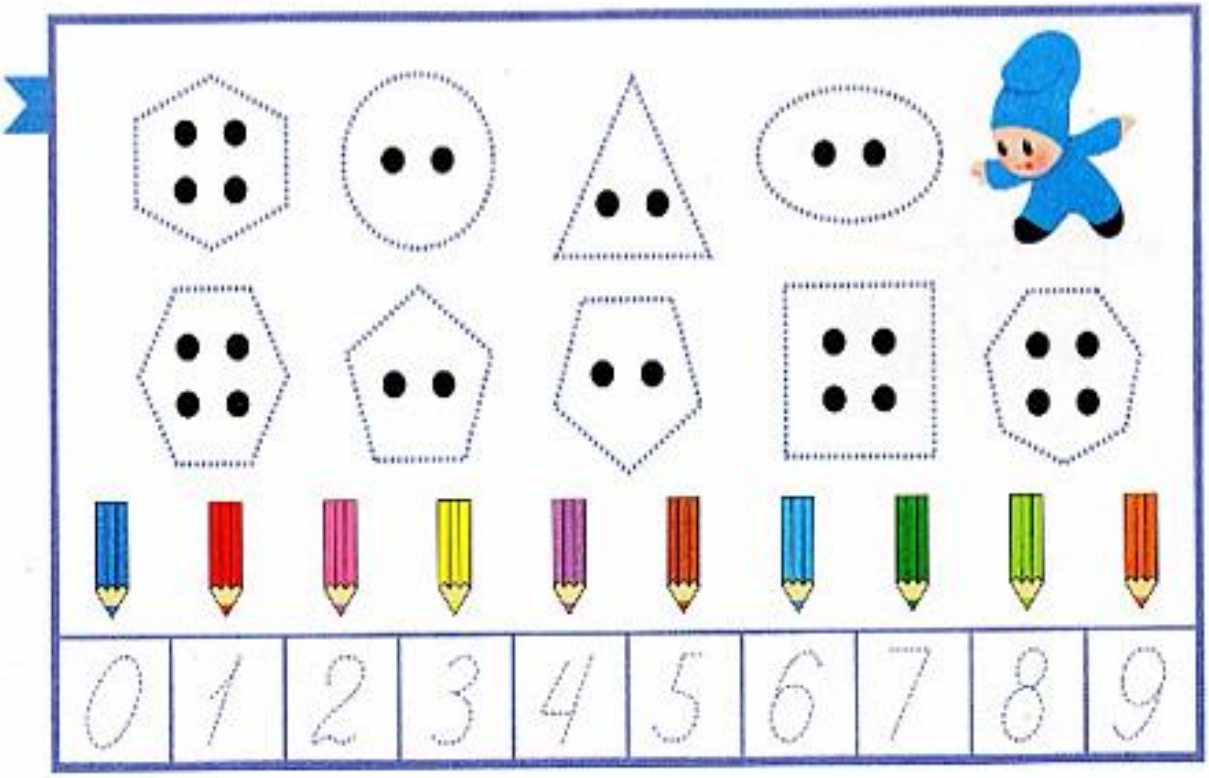

Обведи пуговицы по контуру. Раскрась каждую в зависимости от того, сколько у нее углов.

Реши примеры.

2 + 3 =	5 + 3 =	7 + 1 =
2 + 2 =	4 + 3 =	6 + 3 =
3 + 1 =	6 + 2 =	9 + 1 =
5 - 4 =	6 - 4 =	10 - 4 =
3 - 2 =	8 - 2 =	8 - 4 =
5 - 5 =	9 - 1 =	9 - 3 =

Поставь нужные числа.

4 < □	3 > □	9 = □
6 > □	7 < □	10 > □
8 = □	6 < □	2 = □

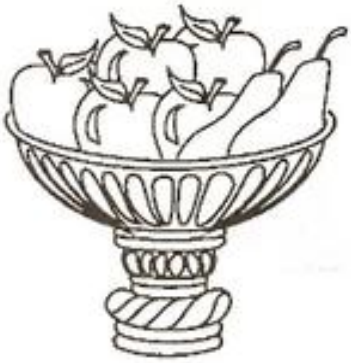

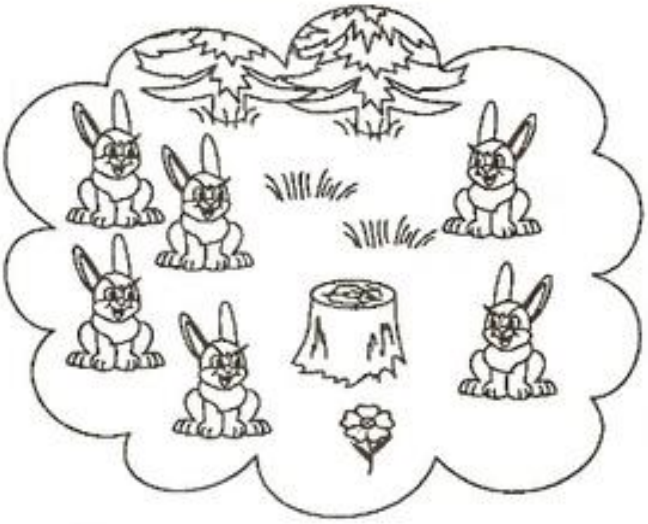

Реши задачи и запиши их решения. В вазе лежало пять яблок и три груши. Сколько всего фруктов лежало в вазе?

На полянке сидели четыре зайчика, к ним прискакали еще два. Сколько всего зайцев было на полянке?

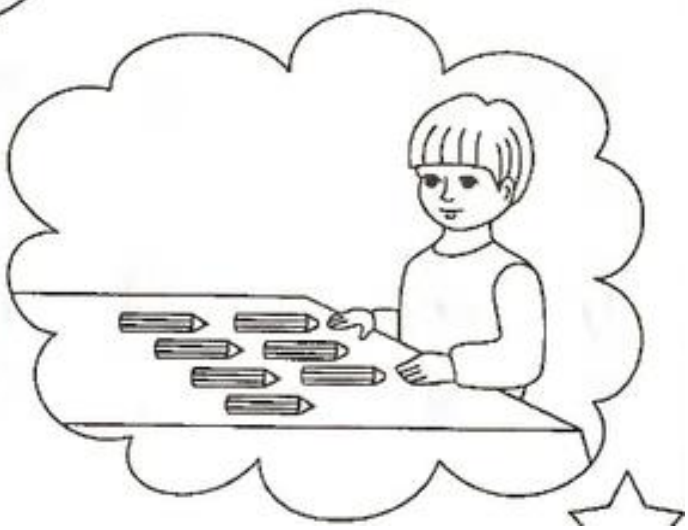

У Алеши было семь карандашей, три из них сломались. Сколько карандашей осталось у Алеши?

Составитель: Зеленкина Л.П.
МАДОУ ЦРР – детский сад
Березовая -8
Источник: **pinterest.ru**

fun-edu.ru